CUADERNO PDF

EDUCACION INFANTIL 3 AÑOS

ESTIMACIÓN CANTIDADES

WWW.MATEMATICASINCLUSIVAS.COM

COLOREA LA CANTIDAD DE MATHSTERS: TODOS Y NINGUNO

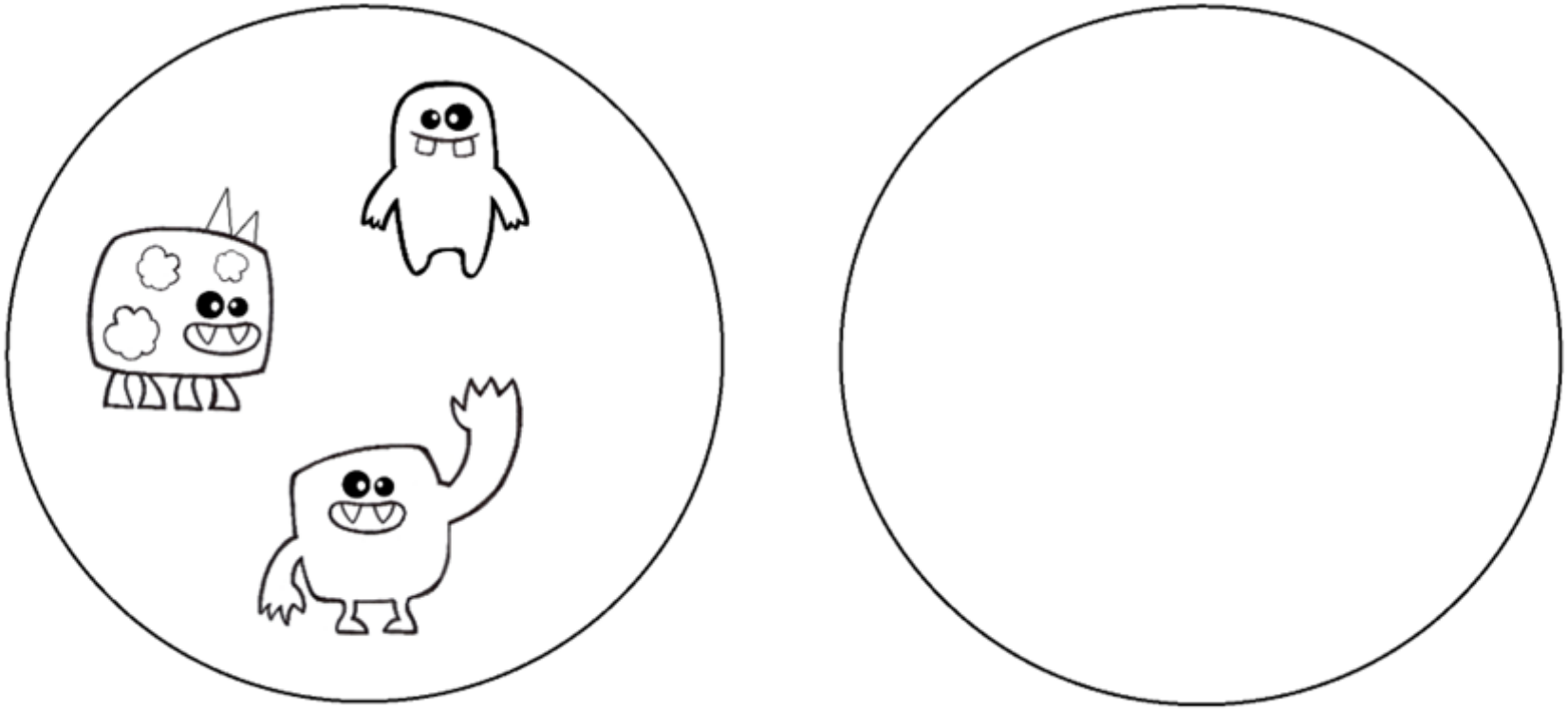

Colorea la cantidad de mathsters: todos y ninguno

.....

.....

(E13_Est_01) Realizar estimaciones de cantidad con números naturales: Todos - Ninguno.

ESCRIBE LA CANTIDAD DE MATHSTERS: TODOS Y NINGUNO

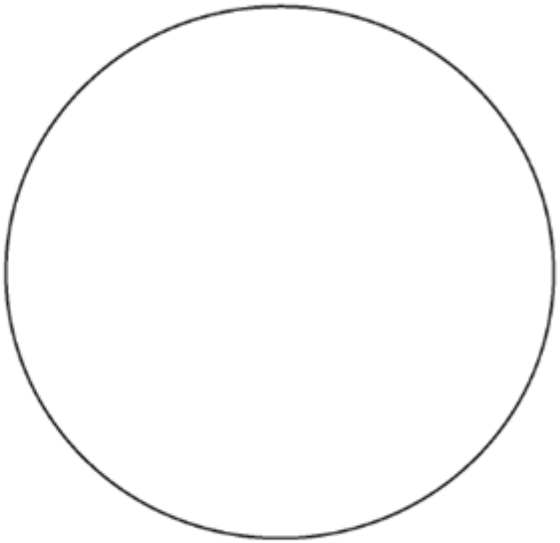

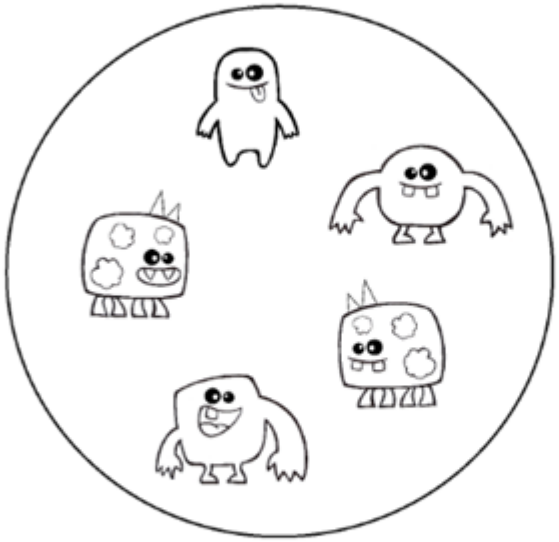

Escribe la cantidad de mathsters: todos y ninguno

.....

.....

Vicente Molinero Claramunt

(E13_Est_02) Realizar estimaciones de cantidad con números naturales: Alguno - Ninguno.

COLOREA LA CANTIDAD DE MATHSTERS: ALGUNO Y NINGUNO

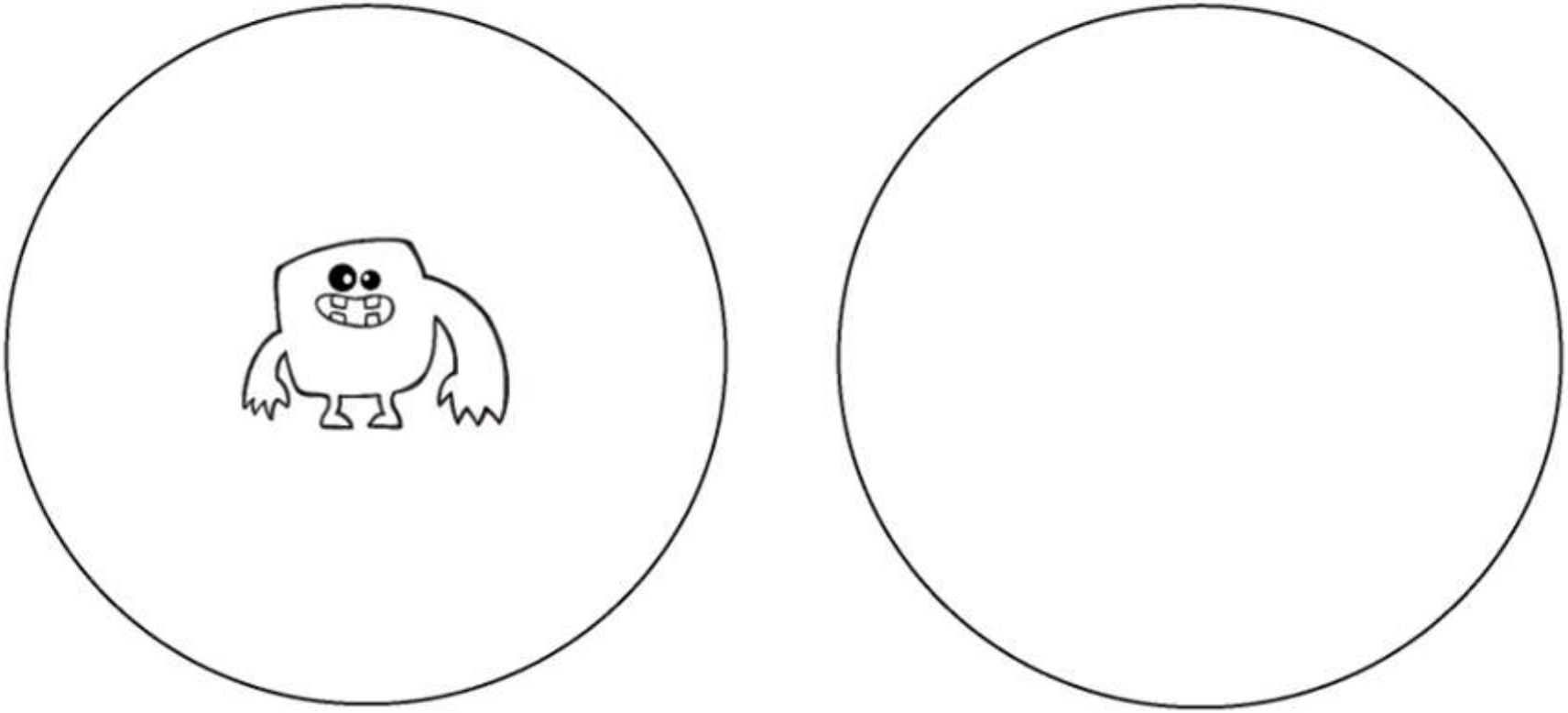

Colorea la cantidad de mathsters: alguno y ninguno

.....

.....

Vicente Molinero Claramunt

(E13_Est_02) Realizar estimaciones de cantidad con números naturales: Alguno - Ninguno.

ESCRIBE LA CANTIDAD DE MATHSTERS: ALGUNO Y NINGUNO

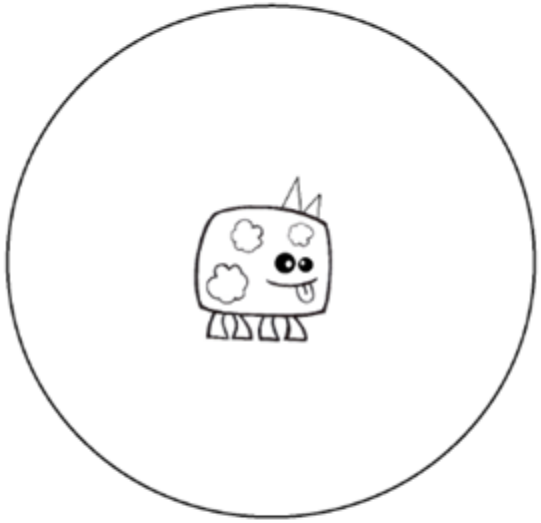

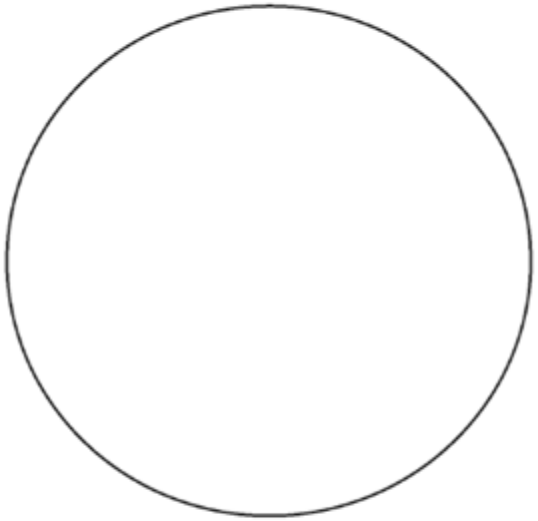

Escribe la cantidad de mathsters: alguno y ninguno

.....

.....

Vicente Molinero Claramunt

COLOREA LA CANTIDAD DE MATHSTERS: MUCHOS Y POCOS

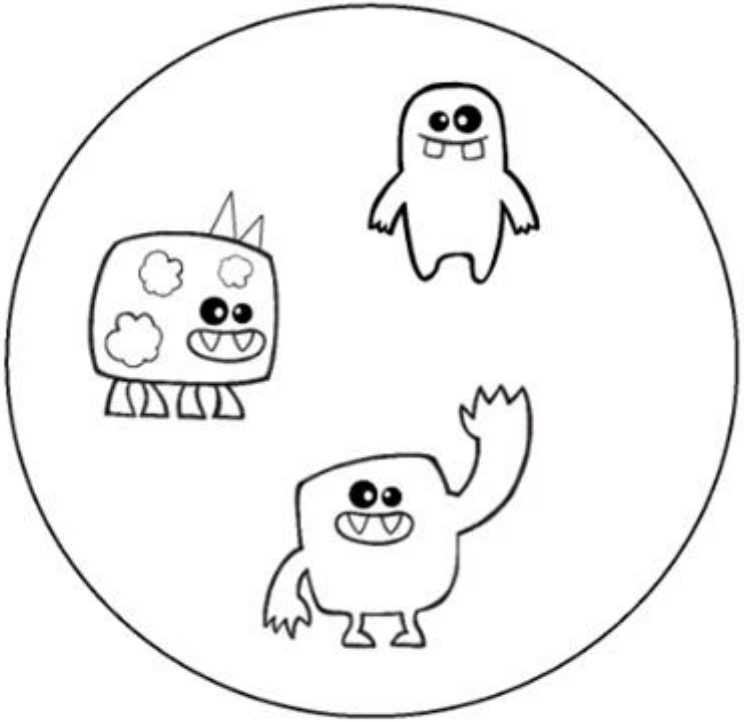

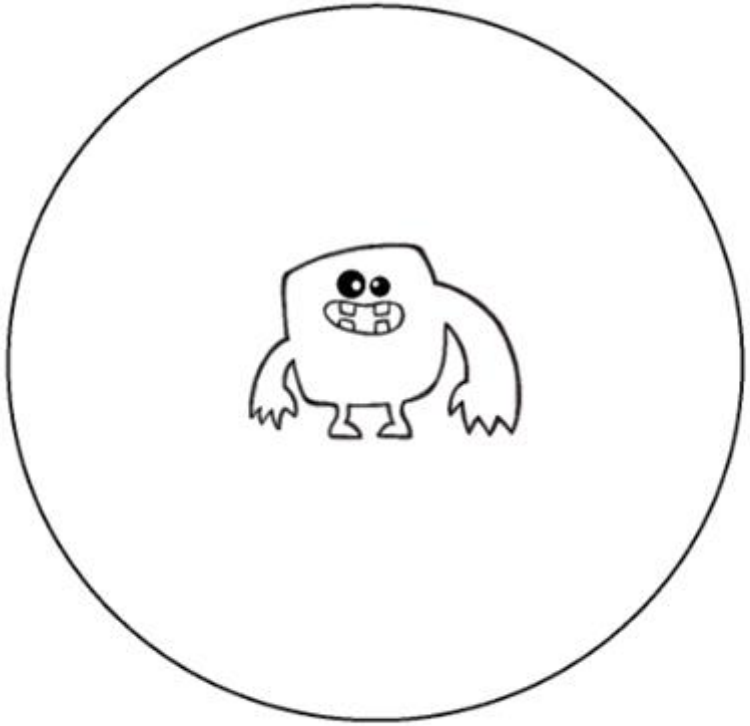

Colorea la cantidad de mathsters: muchos y pocos

.....

.....

ESCRIBE LA CANTIDAD DE MATHSTERS: MUCHOS Y POCOS

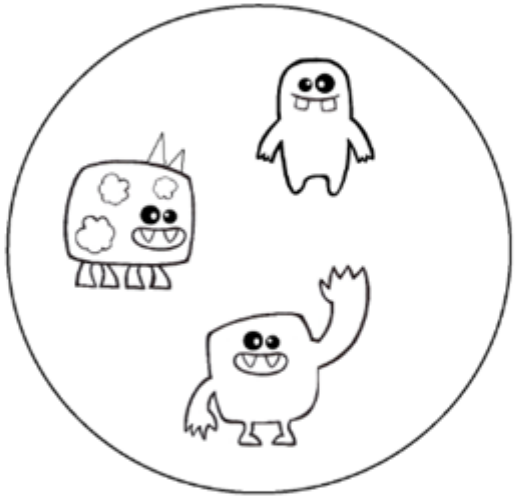

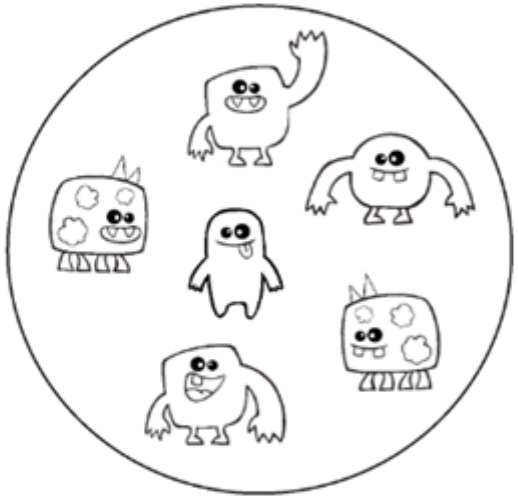

Escribe la cantidad de mathsters: muchos y pocos

.....

.....

COLOREA LA CANTIDAD DE MATHSTERS: UNO Y VARIOS

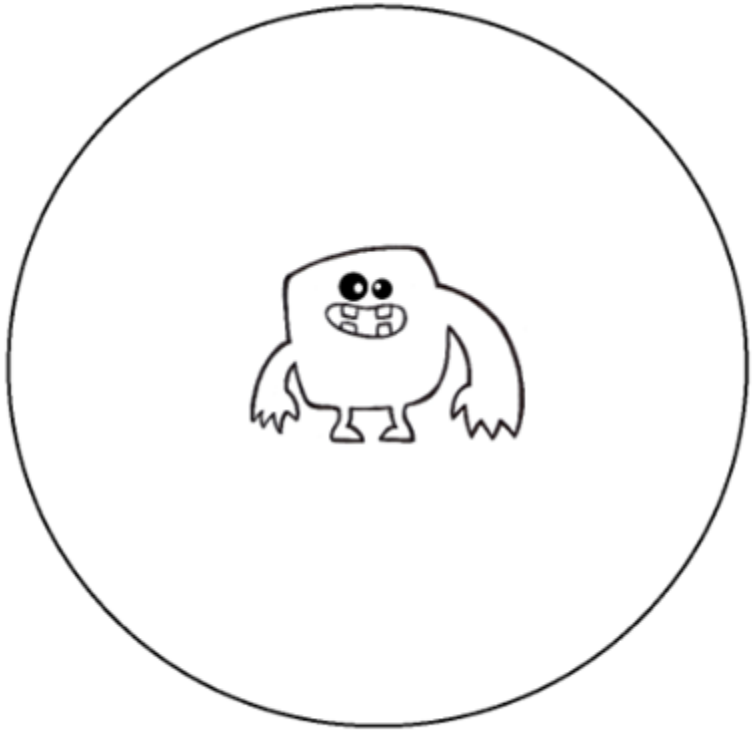

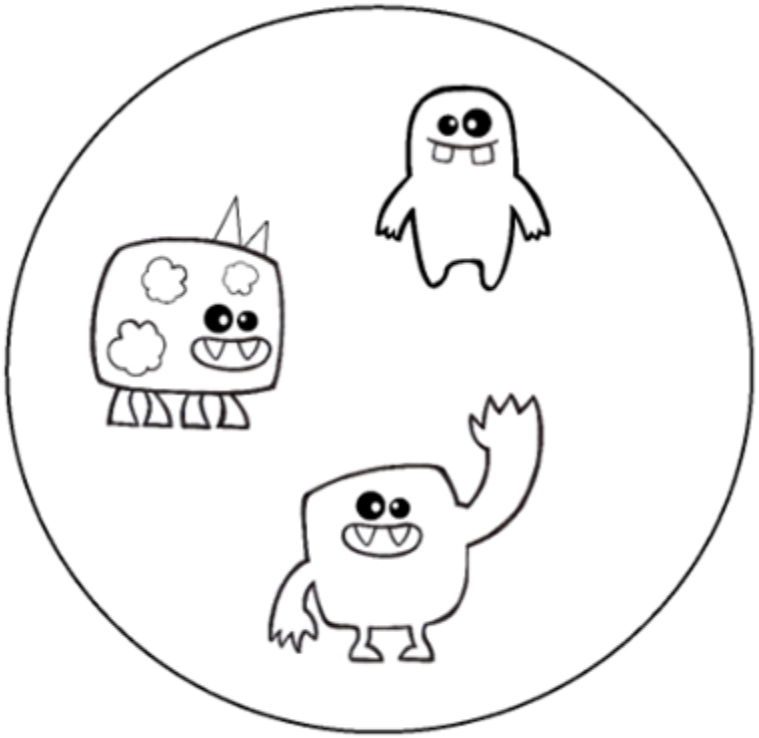

Colorea la cantidad de mathsters: uno y varios

.....

.....

(E13_Est_04) Realizar estimaciones de cantidad con números naturales: Uno - Varios.

ESCRIBE LA CANTIDAD DE MATHSTERS: UNO Y VARIOS

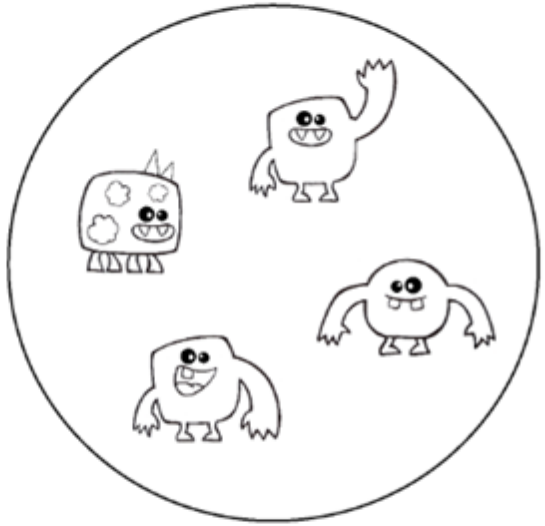

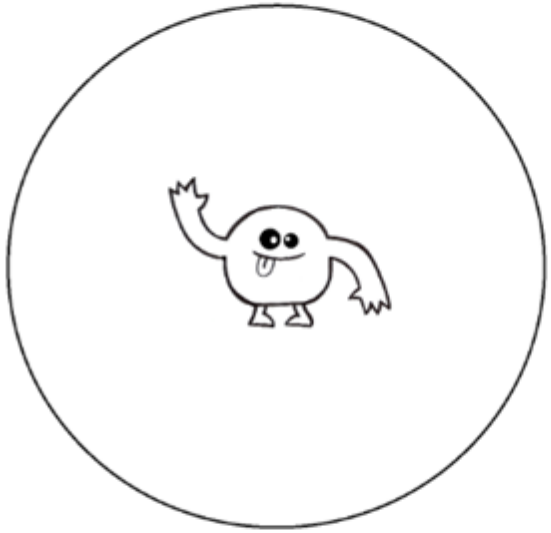

Escribe la cantidad de mathsters: uno y varios

.....

.....

Vicente Molinero Claramunt

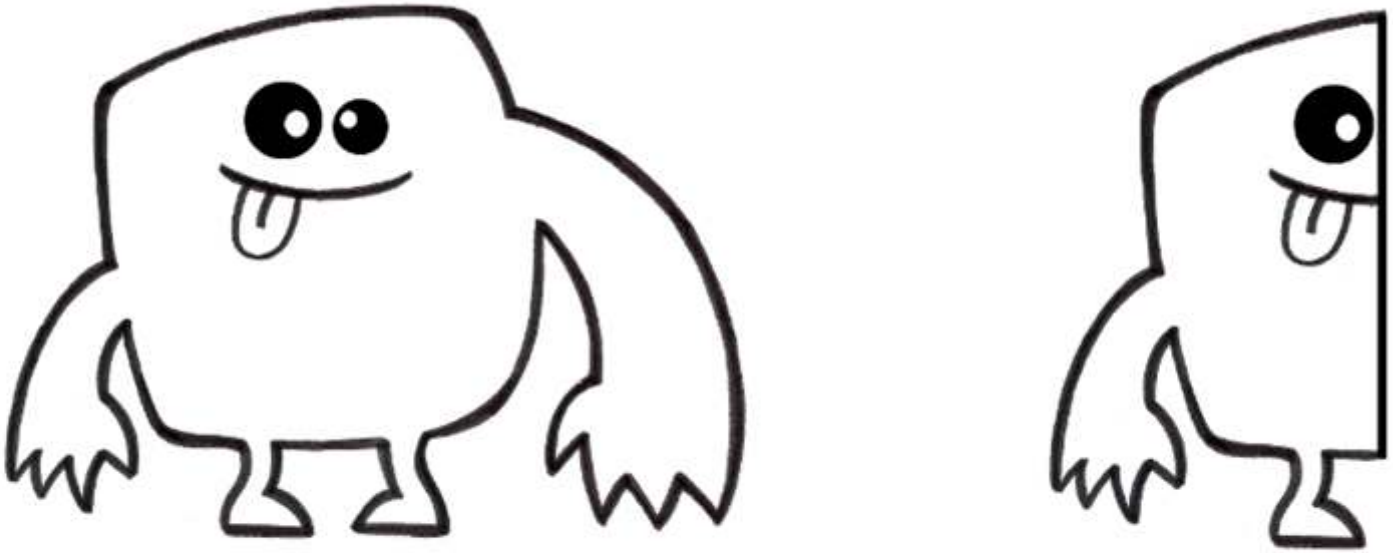

OBSERVA LOS MATHSTERS Y COLOREA: ENTERO Y MITAD

Observa los mathsters y colorea: entero y mitad

.....

.....

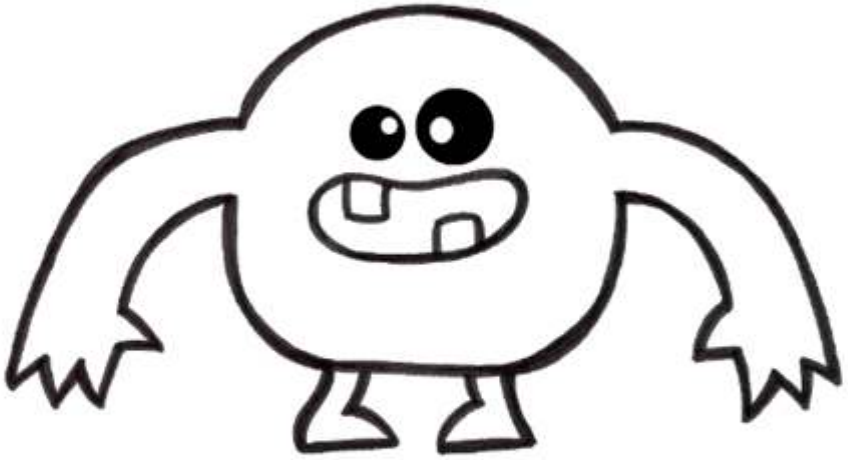

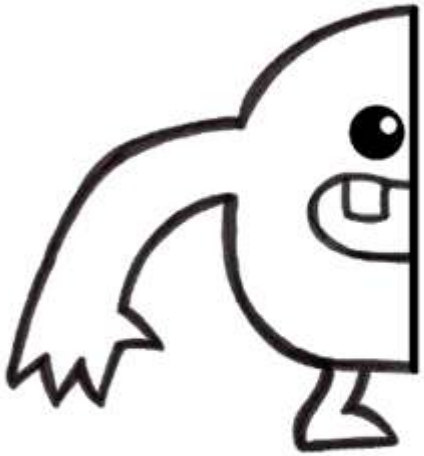

OBSERVA LOS MATHSTERS Y ESCRIBE: ENTERO Y MITAD

Observa los mathsters y escribe: entero y mitad

.....

.....

(E13_Est_06) Reconocer por representación gráfica: Clasificar elementos siguiendo un patrón común / familia.

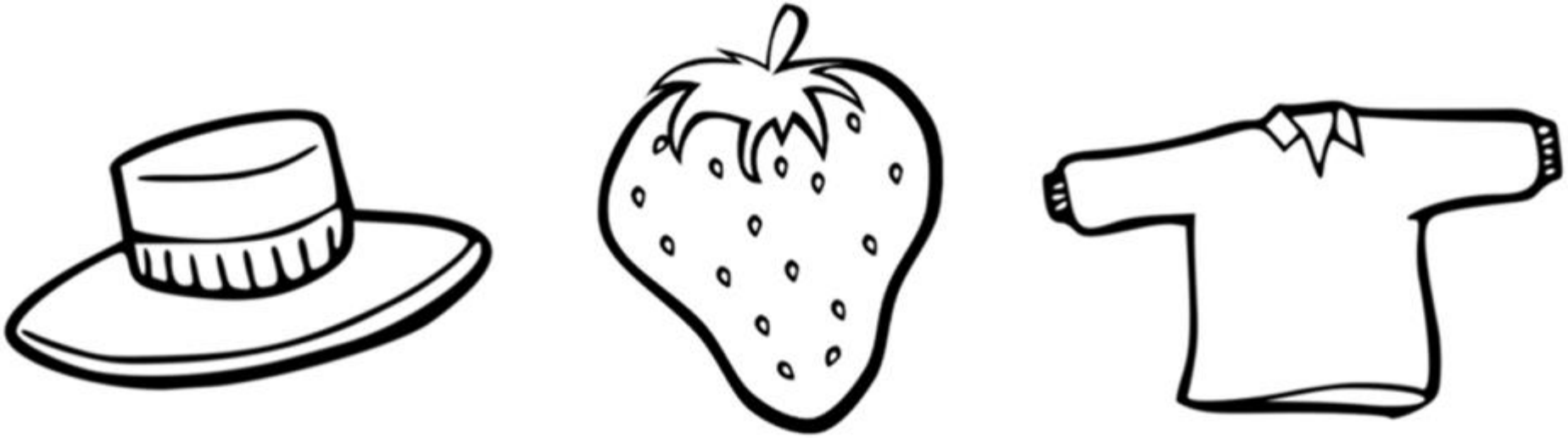

COLOREA SOLAMENTE LAS PRENDAS DE VESTIR:

Colorea solamente las prendas de vestir:

.....

.....

(E13_Est_06) Reconocer por representación gráfica: Clasificar elementos siguiendo un patrón común / familia.

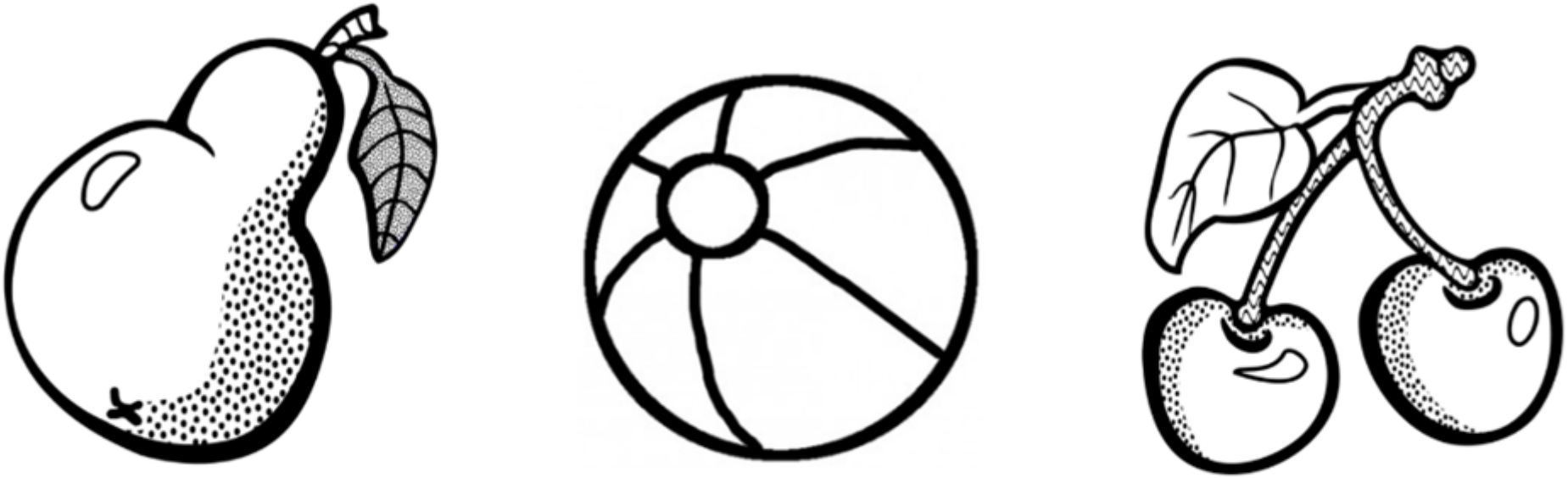

COLOREA SOLAMENTE LA COMIDA:

Colorea solamente la comida:

.....

.....

Vicente Molinero Claramunt

(E13_Est_07) Reconocer por representación gráfica: Agrupar por parejas / Emparejar.

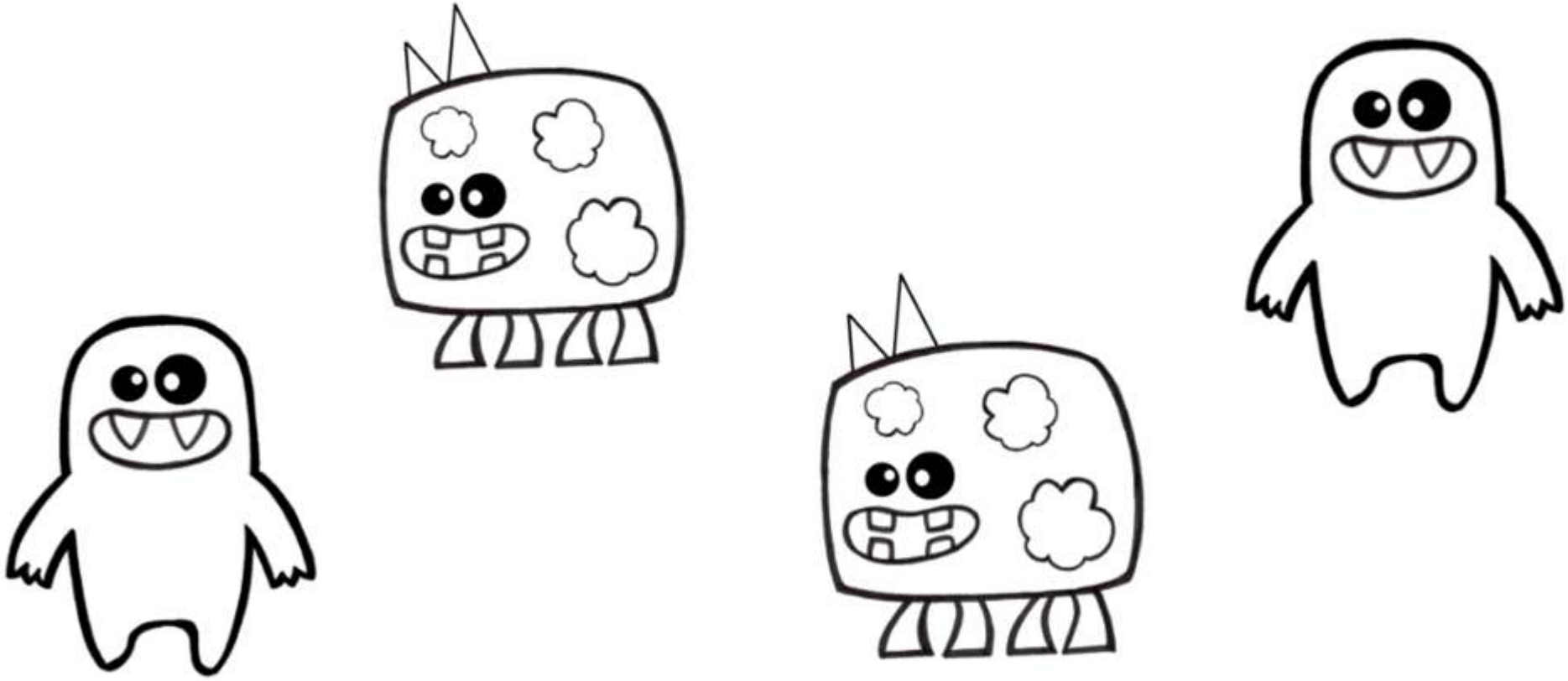

FÍJATE EN LOS MATHSTERS Y COLOREA LAS PAREJAS UTILIZANDO EL MISMO COLOR:

Fíjate en los mathsters y colorea las parejas utilizando el mismo color:

.....

.....

Vicente Molinero Claramunt

(E13_Est_07) Reconocer por representación gráfica: Agrupar por parejas / Emparejar.

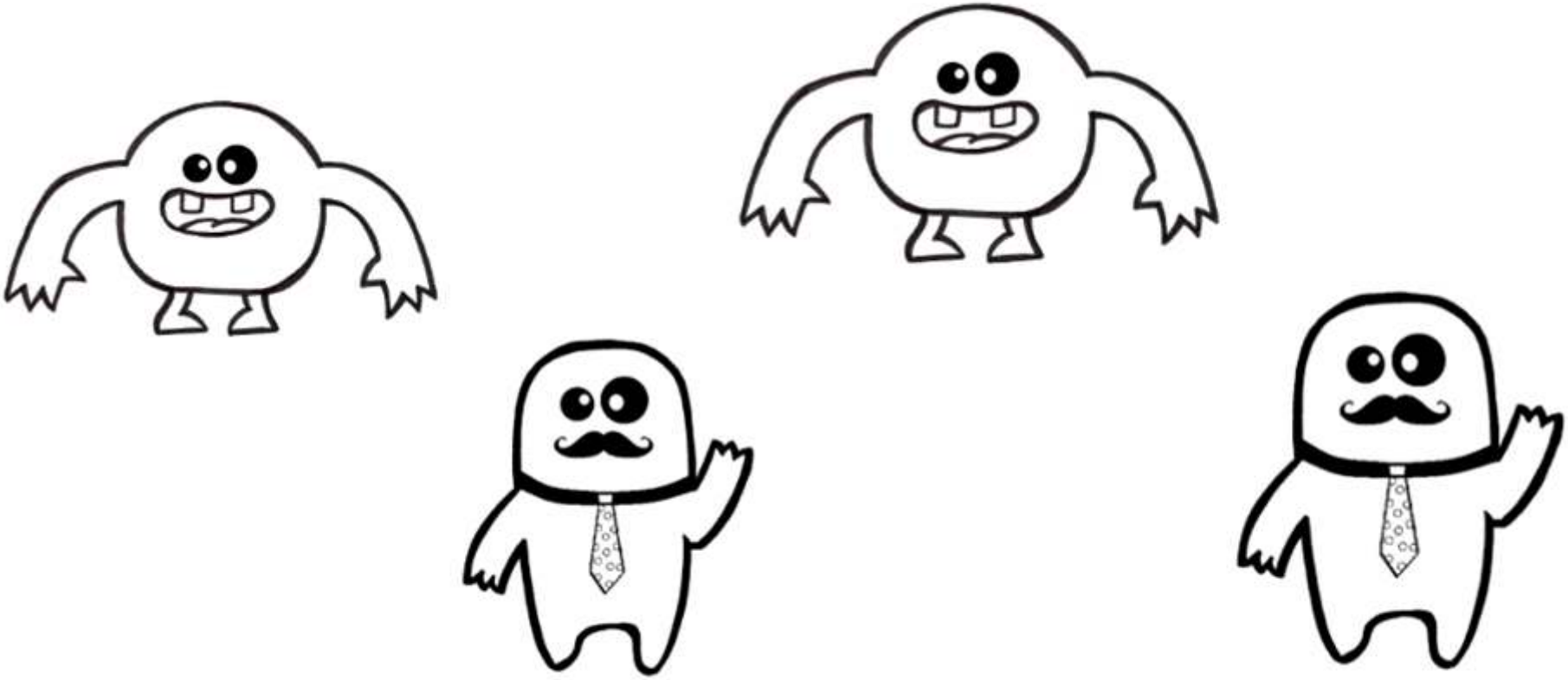

FÍJATE EN LOS MATHSTERS Y COLOREA LAS PAREJAS UTILIZANDO EL MISMO COLOR:

Fíjate en los mathsters y colorea las parejas utilizando el mismo color:

.....

.....

(E13_Est_08) Reconocer por representación gráfica: Agrupar por correspondencias entre grupos.

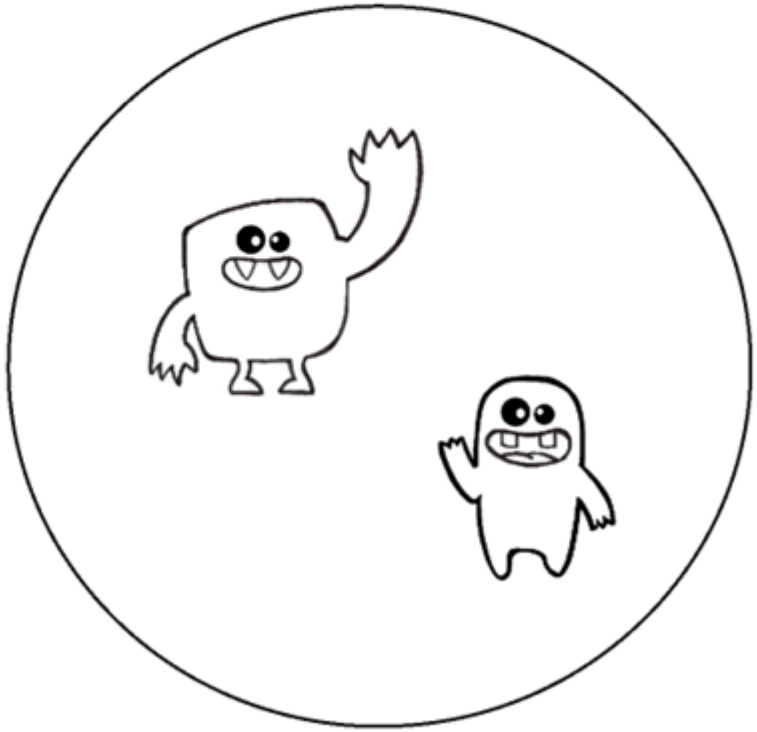

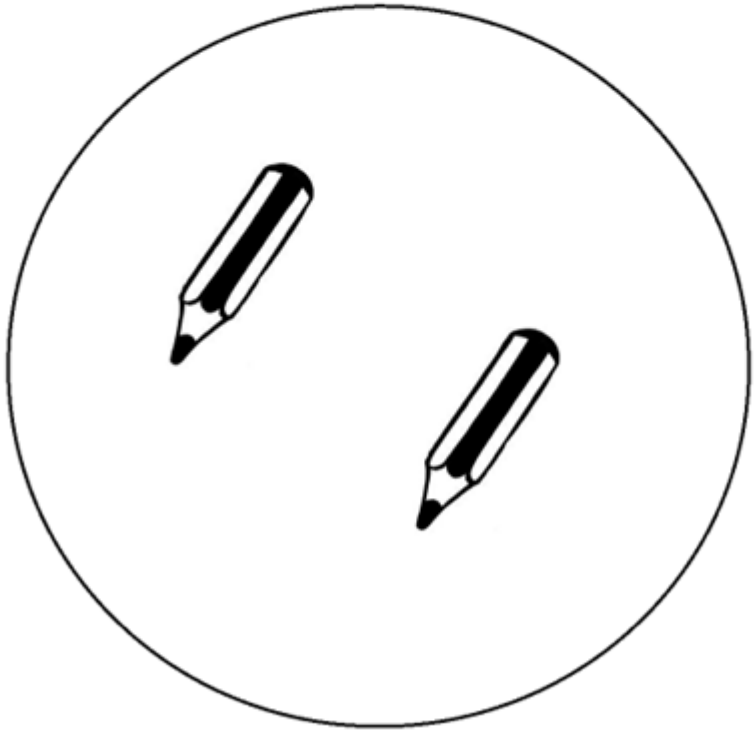

UNE CADA MATHSTER CON SU LÁPIZ:

Une cada mathster con su lápiz:

.....

.....

Vicente Molinero Claramunt

(E13_Est_08) Reconocer por representación gráfica: Agrupar por correspondencias entre grupos.

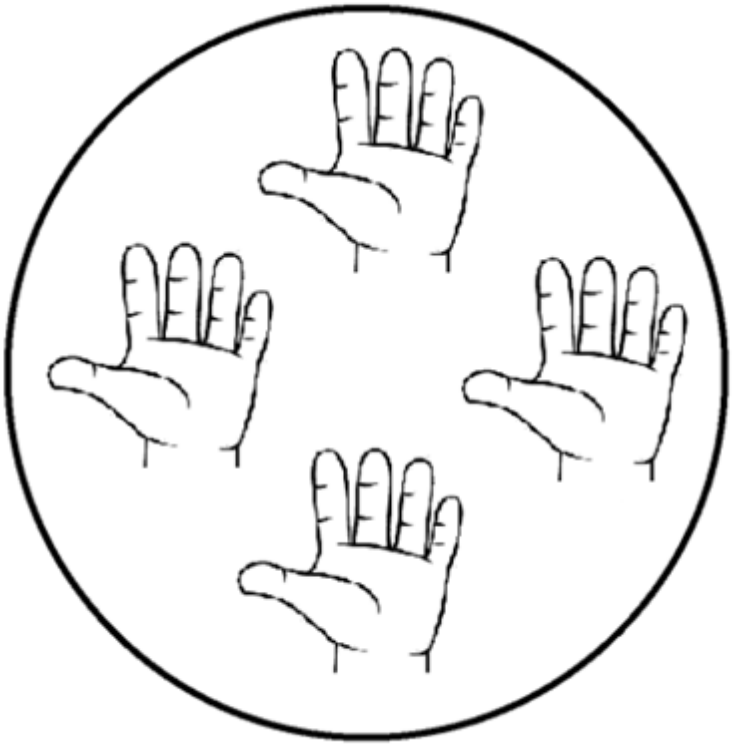

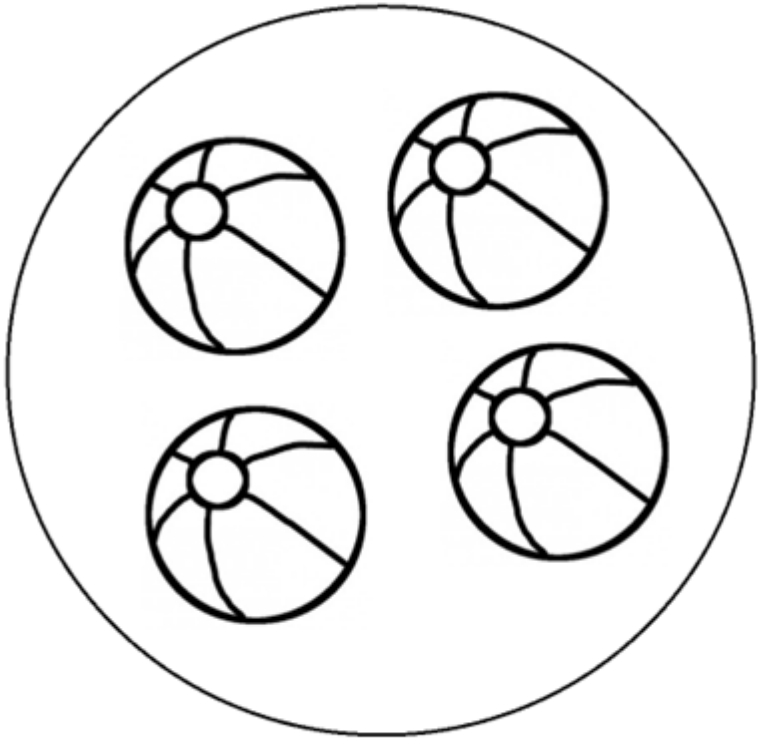

UNE CADA MANO CON SU PELOTA:

Une cada mano con su pelota:

.....

.....

Vicente Molinero Claramunt