CUADERNO PDF

1º EDUCACIÓN PRIMARIA

FORMAS PLANAS

WWW.MATEMATICASINCLUSIVAS.COM

(1º_Fig_01) Clasificar y dibujar una serie de líneas: Recta - Curva.

Observa las líneas y escribe: recta y curva

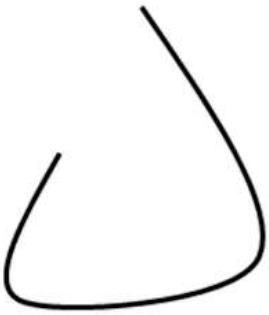

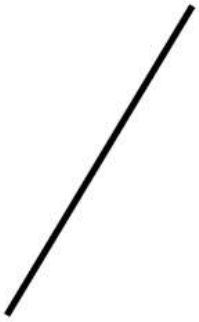

.....

.....

Vicente Molinero Claramunt

(1º_Fig_01) Clasificar y dibujar una serie de líneas: Recta - Curva.

Dibuja en la cuadrícula: 2 líneas rectas y 3 líneas curvas

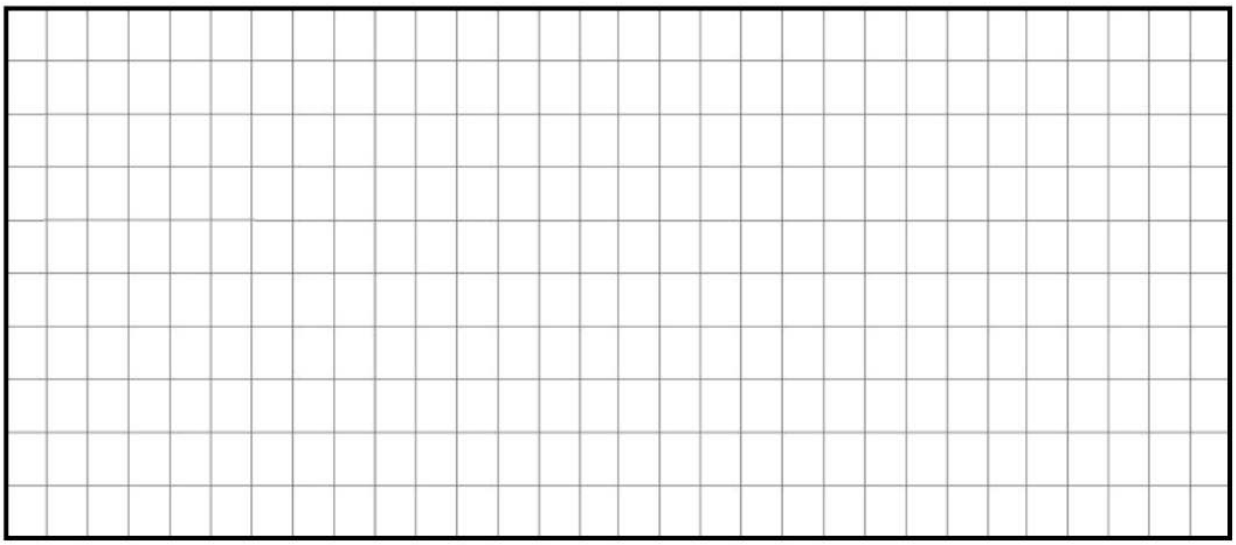

.....

.....

Vicente Molinero Claramunt

(1º_Fig_02) Clasificar y dibujar una serie de líneas: Abierta - Cerrada.

Observa las líneas y escribe: abierta y cerrada

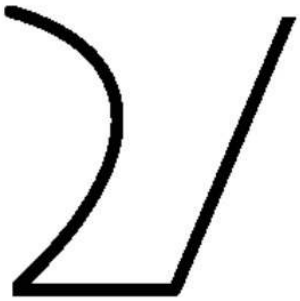

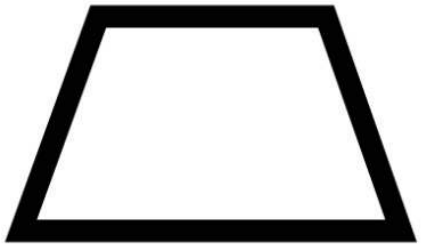

.....

.....

Vicente Molinero Claramunt

(1º_Fig_02) Clasificar y dibujar una serie de líneas: Abierta - Cerrada.

Dibuja en la cuadrícula: 3 líneas abiertas y 3 líneas cerradas

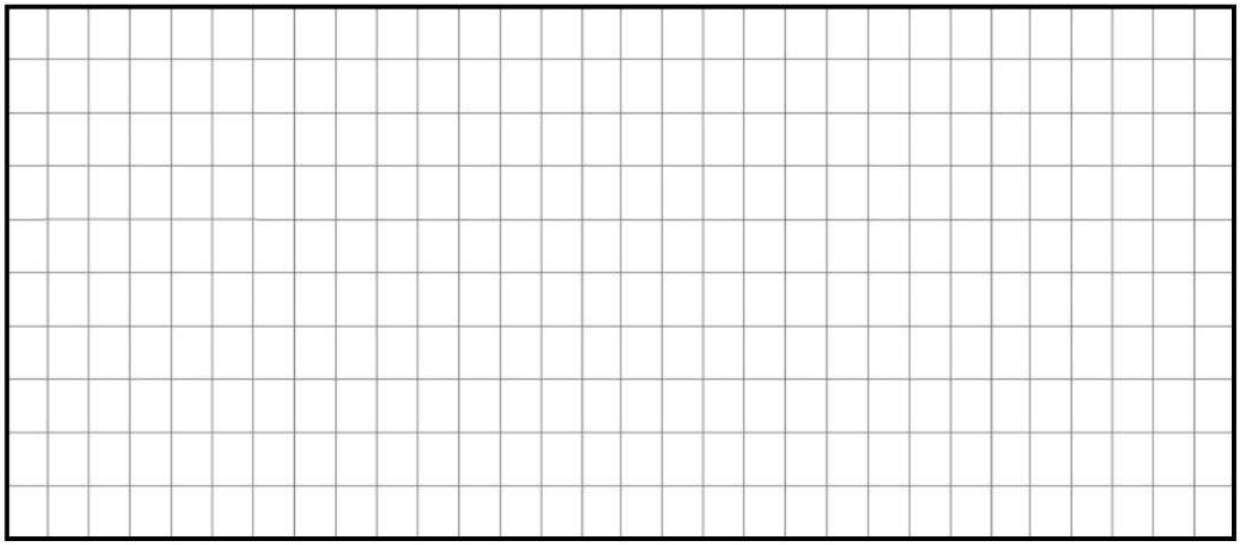

.....

.....

Vicente Molinero Claramunt

(1º_Fig_03) Clasificar y dibujar una serie de líneas: Abierta - Cerrada - Recta - Curva.

Observa la línea y rodea cómo es:

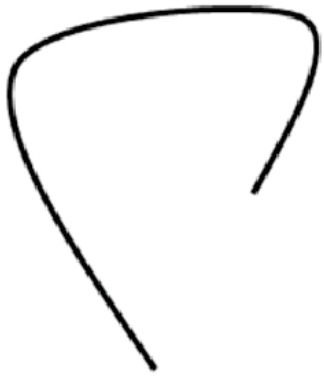

curva

cerrada

abierta

recta

.....

.....

Vicente Molinero Claramunt

(1º_Fig_03) Clasificar y dibujar una serie de líneas: Abierta - Cerrada - Recta - Curva.

Dibuja una línea recta cerrada y una línea curva cerrada

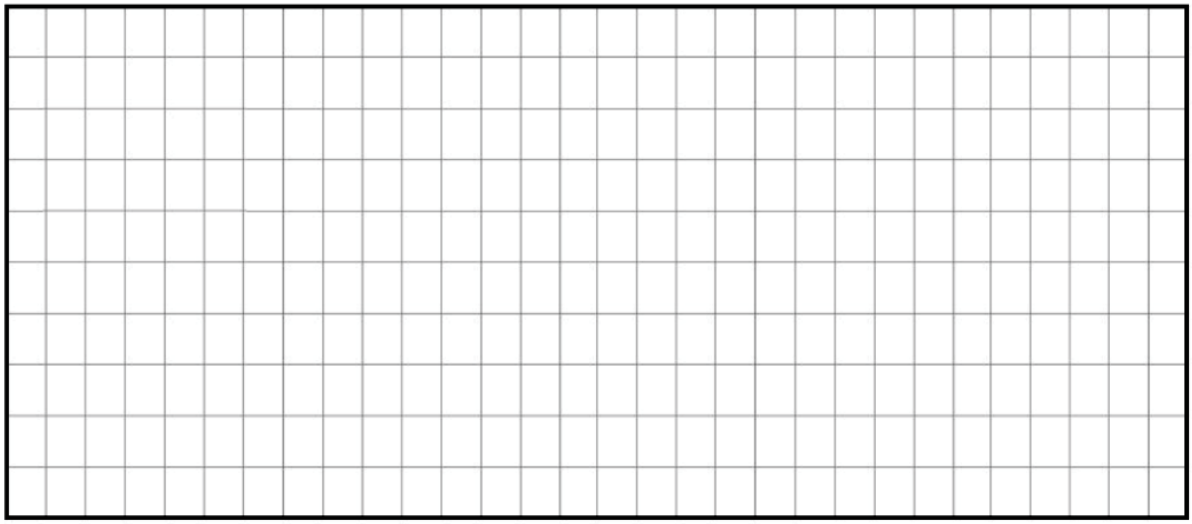

.....

.....

Vicente Molinero Claramunt

(1º_Fig_04) Clasificar y dibujar una serie de líneas: Recta - Curva - Mixta - Poligonal.

Observa las líneas y escribe: recta, curva, mixta y poligonal

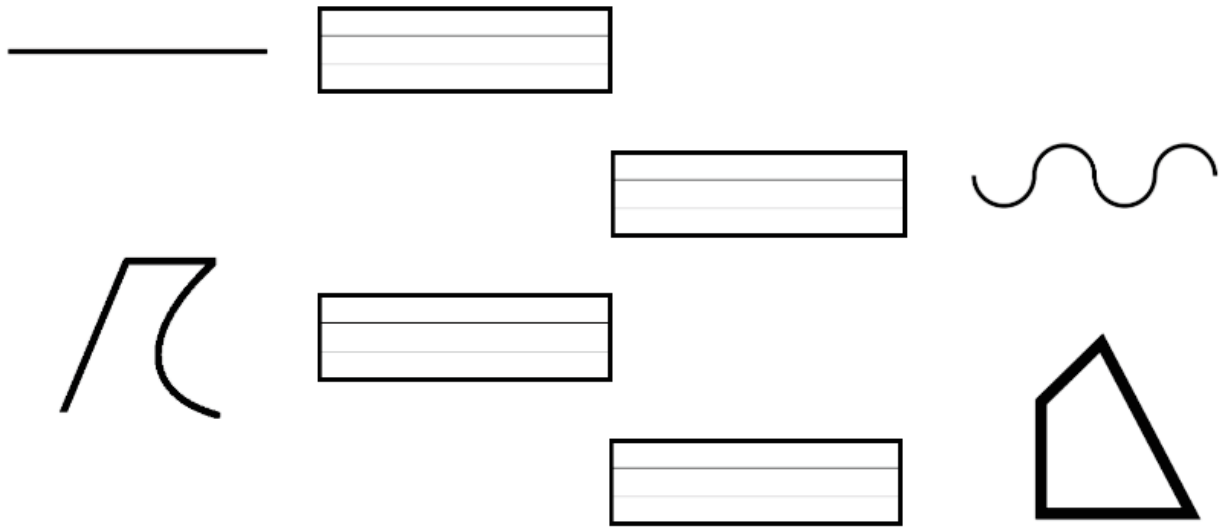

.....

.....

Vicente Molinero Claramunt

(1º_Fig_04) Clasificar y dibujar una serie de líneas: Recta - Curva - Mixta - Poligonal.

Dibuja estas líneas: 4 mixtas, 1 poligonal, 3 rectas y 2 curvas

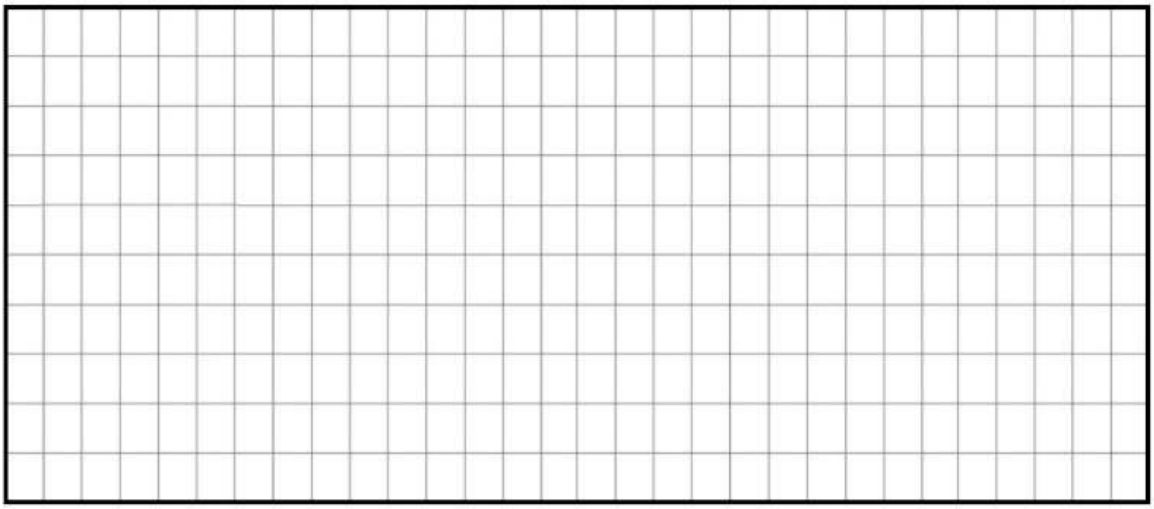

.....

.....

Vicente Molinero Claramunt

(1º_Fig_05) Clasificar y dibujar una serie de líneas: Vertical - Horizontal - Inclinada.

Identifica y colorea las líneas verticales, horizontales e inclinadas:

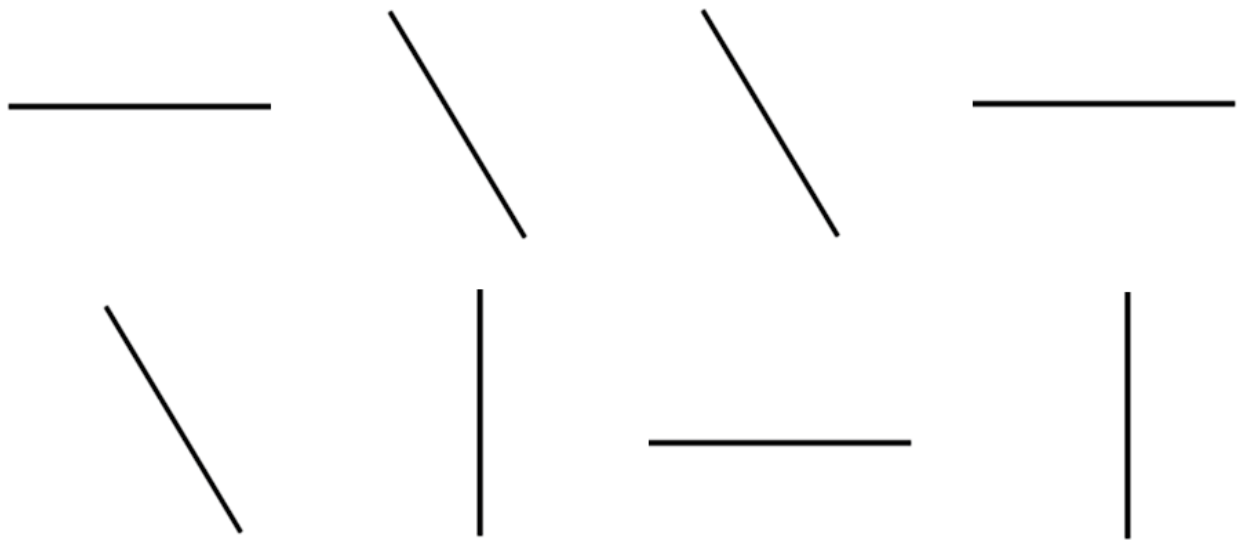

.....

.....

Vicente Molinero Claramunt

(1º_Fig_05) Clasificar y dibujar una serie de líneas: Vertical - Horizontal - Inclinada.

Dibuja estas líneas: 2 verticales, 5 horizontales y 4 inclinadas

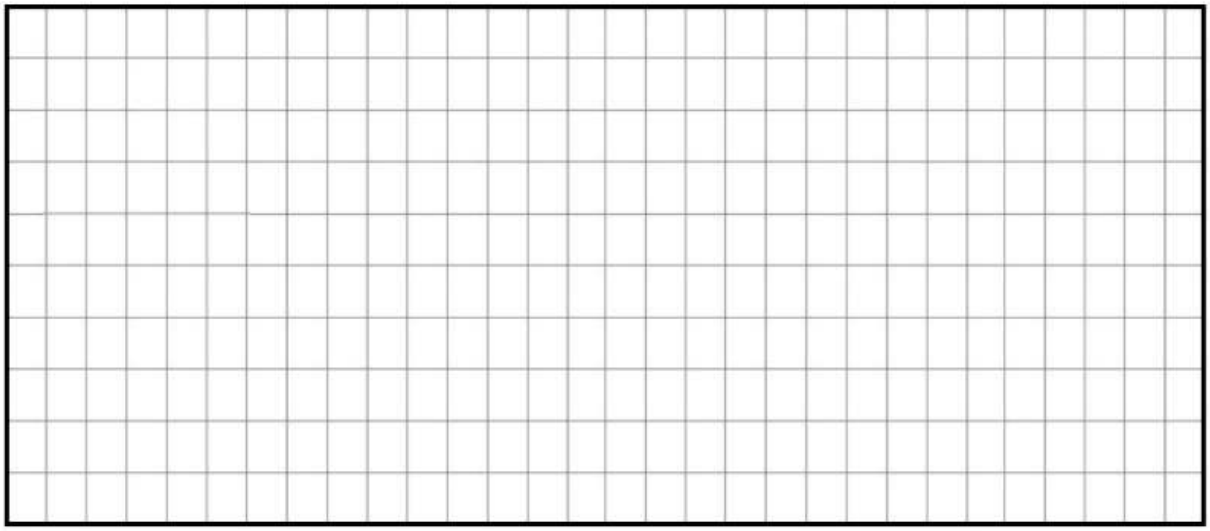

.....

.....

Vicente Molinero Claramunt

(1º_Fig_06) Clasificar y dibujar figuras por su forma: Polígonos - No polígonos.

Redondea solamente las figuras que sean no poligonales:

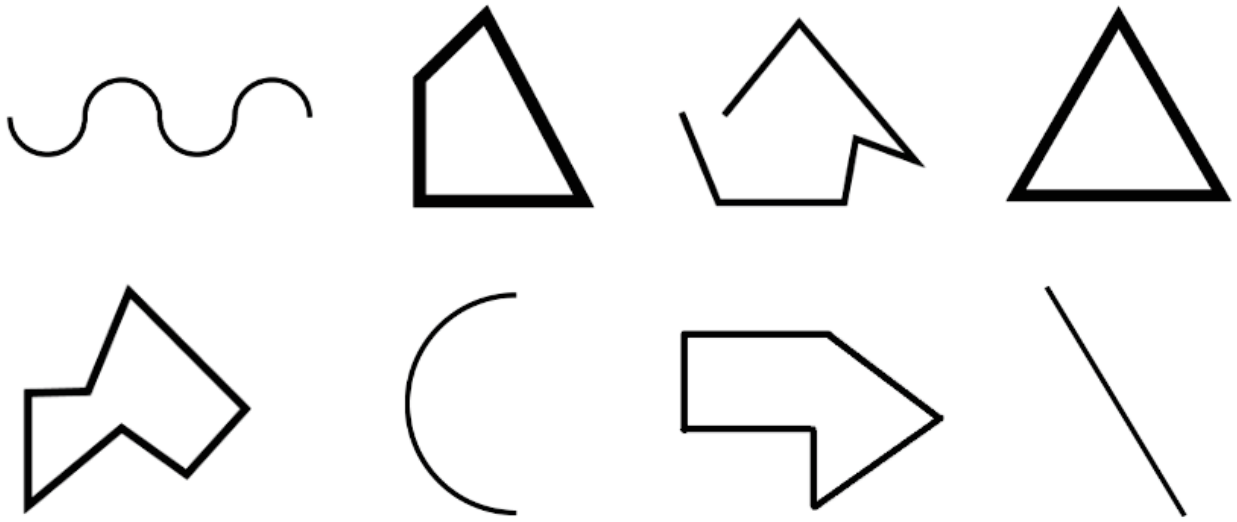

.....

.....

Vicente Molinero Claramunt

(1º_Fig_06) Clasificar y dibujar figuras por su forma: Polígonos - No polígonos.

Dibuja en la cuadrícula: 4 líneas poligonales y 2 líneas no poligonales

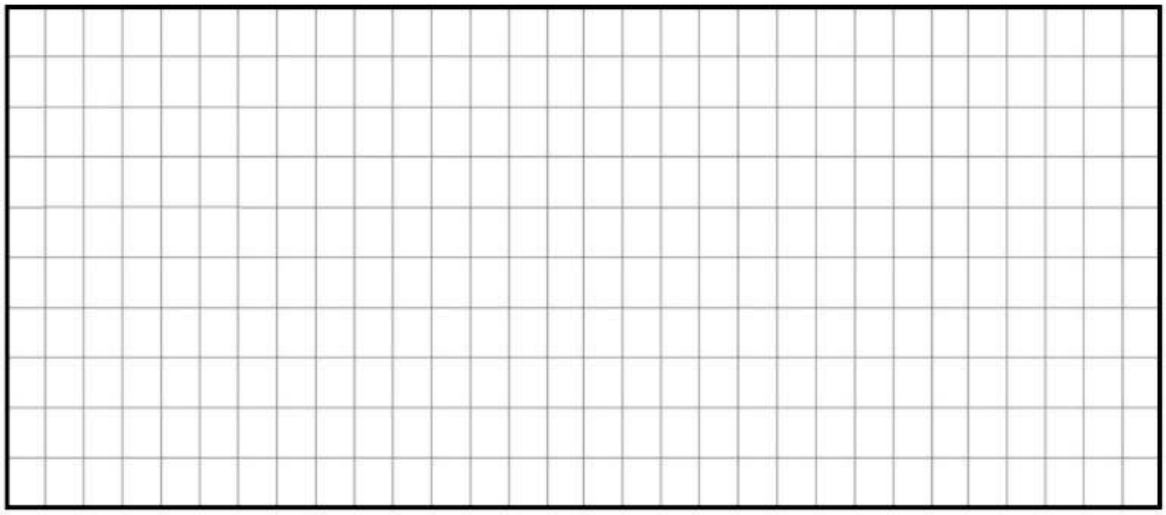

.....

.....

Vicente Molinero Claramunt

(1º_Fig_07) Identificar los elementos del polígono: Lado.

Identifica y cuenta los lados del polígono:

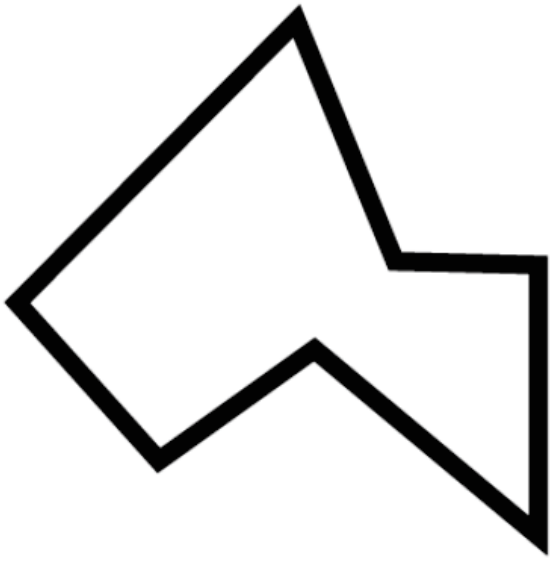

El polígono tiene

lados.

.....

.....

Vicente Molinero Claramunt

(1º_Fig_07) Identificar los elementos del polígono: Lado.

Identifica y cuenta los lados del polígono:

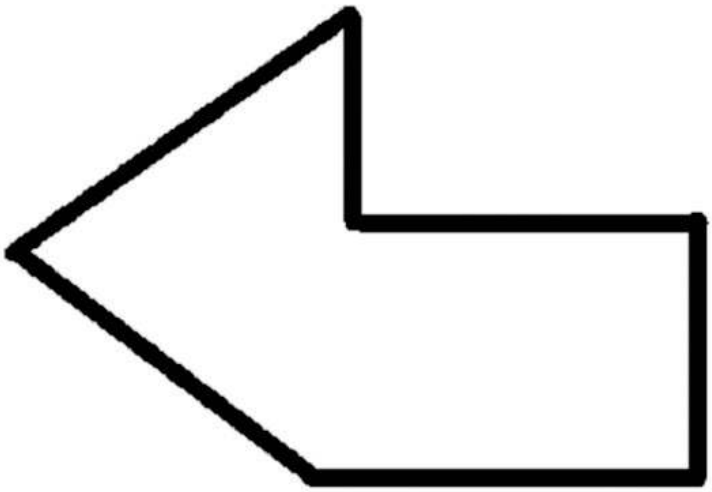

El polígono tiene

lados.

.....

.....

Vicente Molinero Claramunt

(1º_Fig_08) Reconocer formas geométricas regulares: Triángulo.

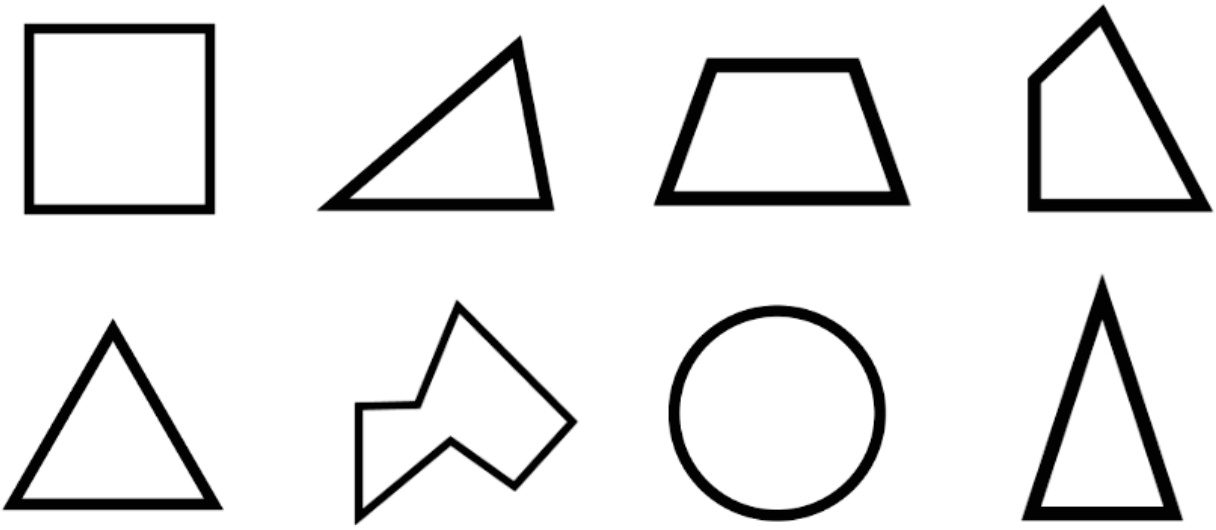

Observa las formas y colorea solamente los triángulos:

.....

.....

Vicente Molinero Claramunt

(1º_Fig_08) Reconocer formas geométricas regulares: Triángulo.

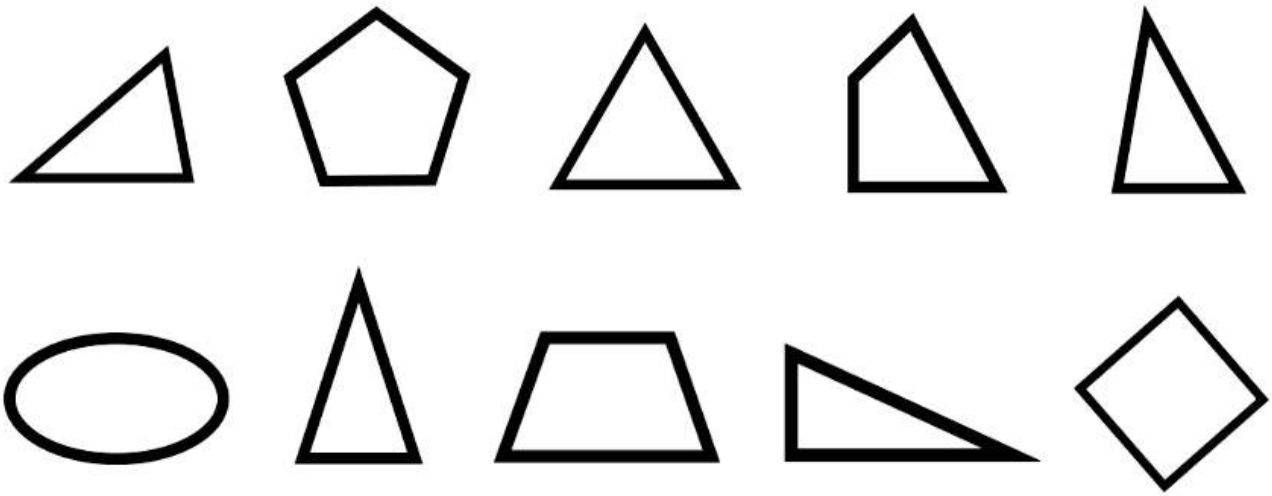

Observa las formas y colorea solamente los triángulos:

.....

.....

Vicente Molinero Claramunt

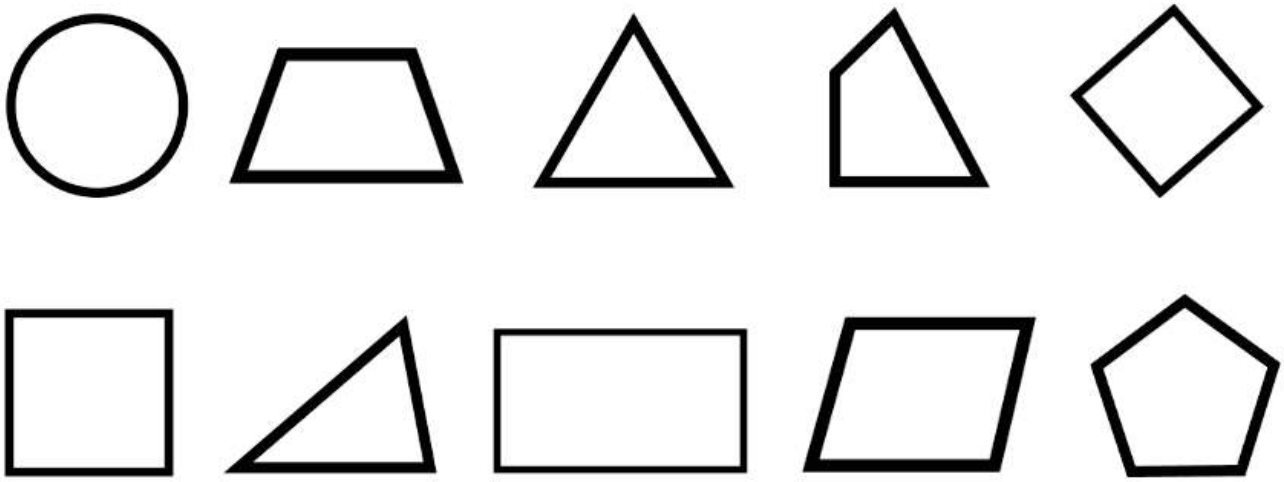

(1º_Fig_09) Reconocer formas geométricas regulares: Cuadrilátero.

Observa las formas y colorea solamente los cuadriláteros:

.....

.....

Vicente Molinero Claramunt

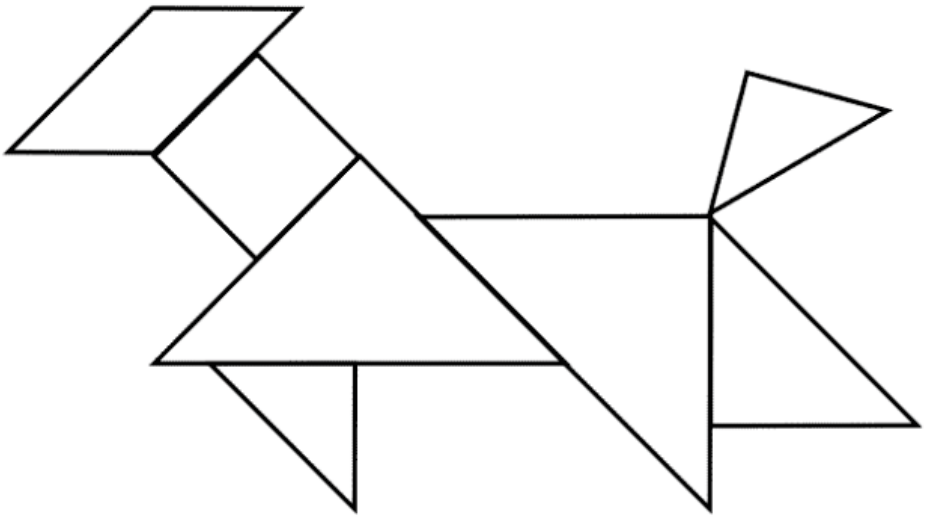

(1º_Fig_09) Reconocer formas geométricas regulares: Cuadrilátero.

Colorea en el tangram solamente los cuadriláteros:

.....

.....

Vicente Molinero Claramunt

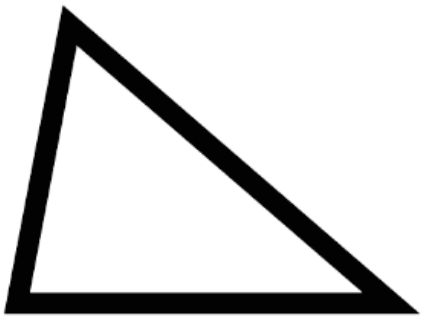

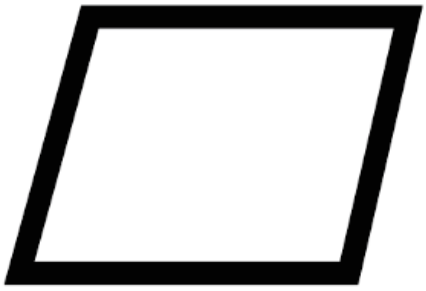

(1º_Fig_10) Diferenciar formas geométricas por su número de lados: Triángulo - Cuadrilátero.

Cuenta los lados, escribe triángulo y cuadrilátero y colorea:

.....

.....

Vicente Molinero Claramunt

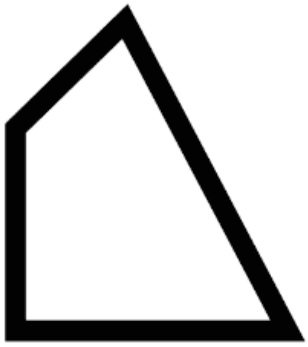

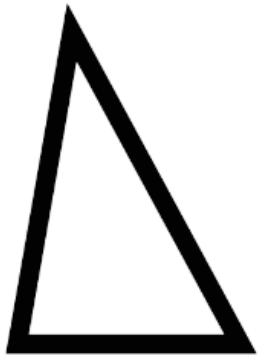

(1º_Fig_10) Diferenciar formas geométricas por su número de lados: Triángulo - Cuadrilátero.

Cuenta los lados, escribe triángulo y cuadrilátero y colorea:

.....

.....

Vicente Molinero Claramunt

(1º_Fig_11) Construir sencillas formas geométricas Triángulo.

Traza los siguientes triángulos en la cuadrícula:

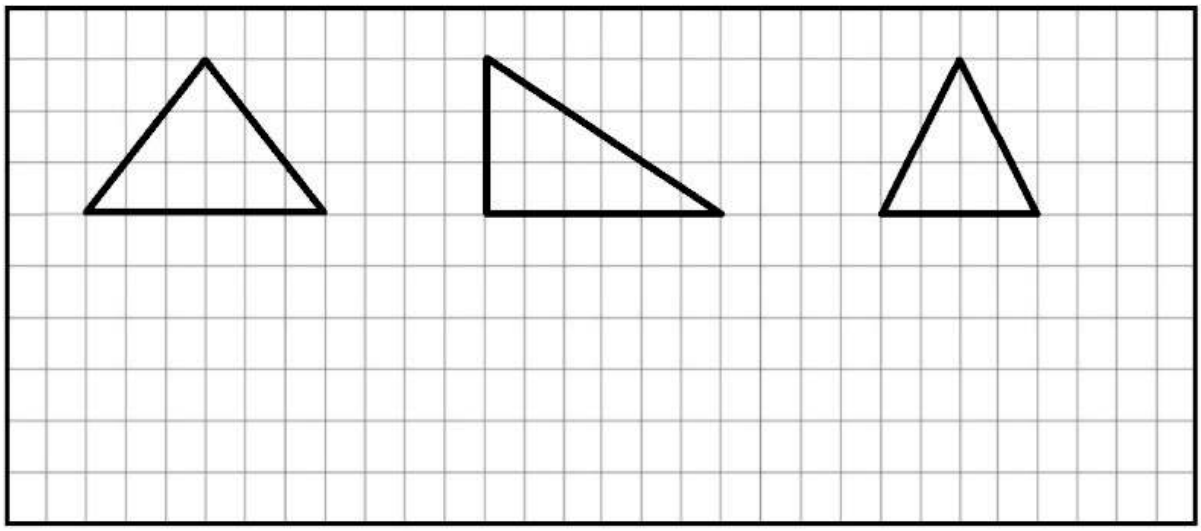

.....

.....

Vicente Molinero Claramunt

(1º_Fig_11) Construir sencillas formas geométricas Triángulo.

Traza los siguientes triángulos en la cuadrícula:

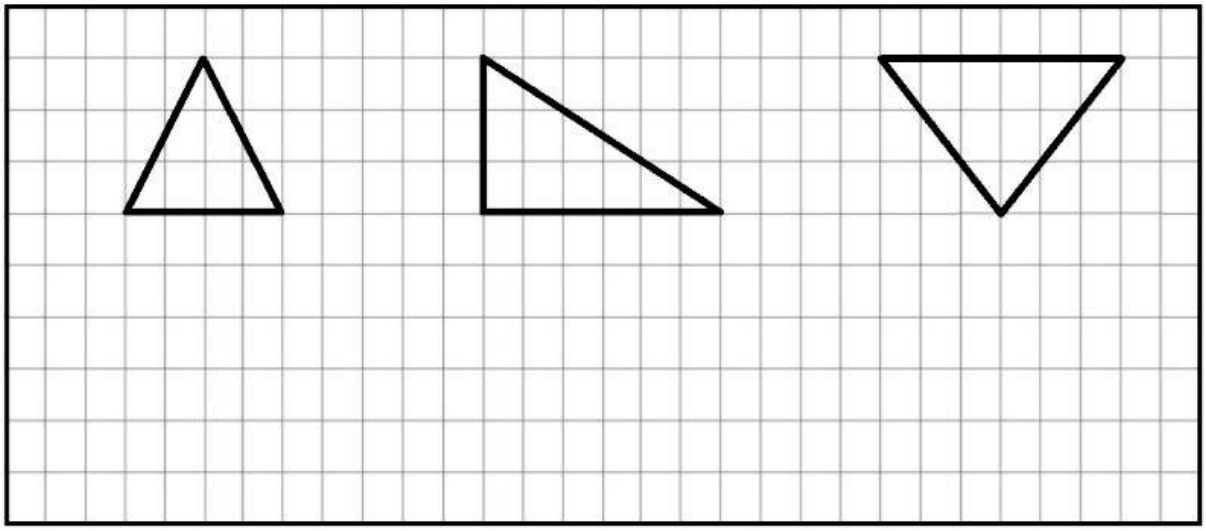

.....

.....

Vicente Molinero Claramunt

(1º_Fig_12) Construir sencillas formas geométricas: Cuadrado - Rectángulo - Rombo.

Traza los siguientes cuadriláteros en la cuadrícula:

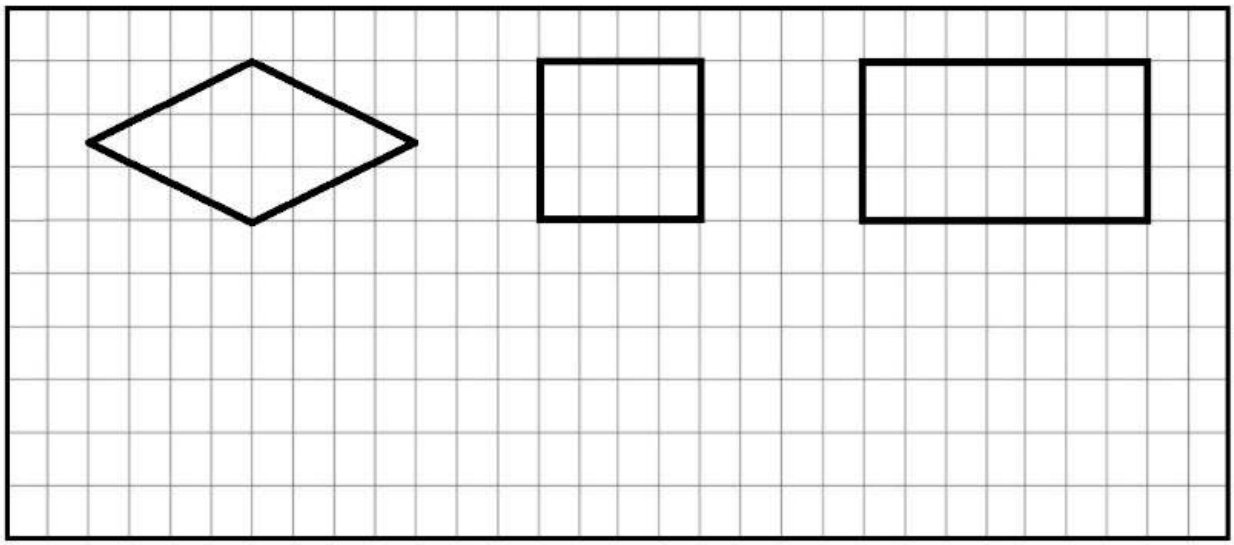

.....

.....

Vicente Molinero Claramunt

(1º_Fig_12) Construir sencillas formas geométricas: Cuadrado - Rectángulo - Rombo.

Traza los siguientes cuadriláteros en la cuadrícula:

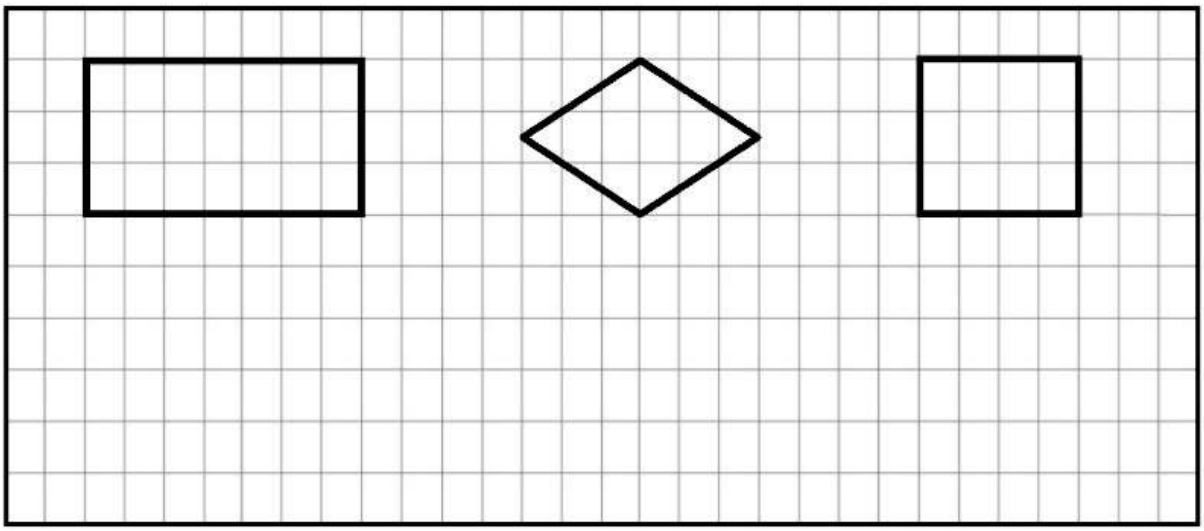

.....

.....

Vicente Molinero Claramunt

(1º_Fig_13) Completar series utilizando formas geométricas básicas.

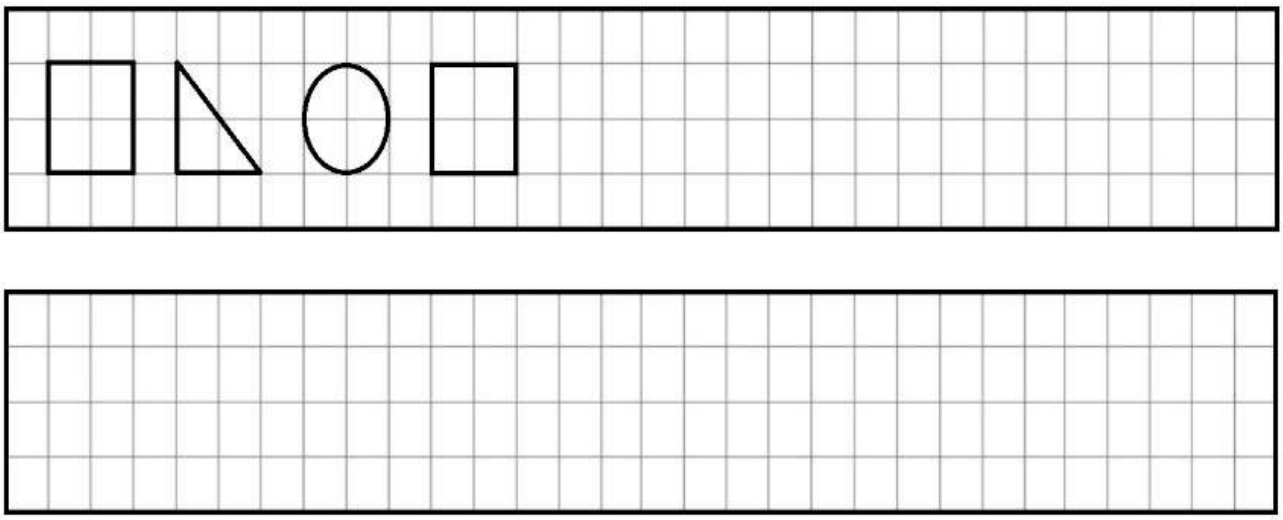

Completa la serie de figuras geométricas en su mismo orden:

.....

.....

Vicente Molinero Claramunt

(1º_Fig_13) Completar series utilizando formas geométricas básicas.

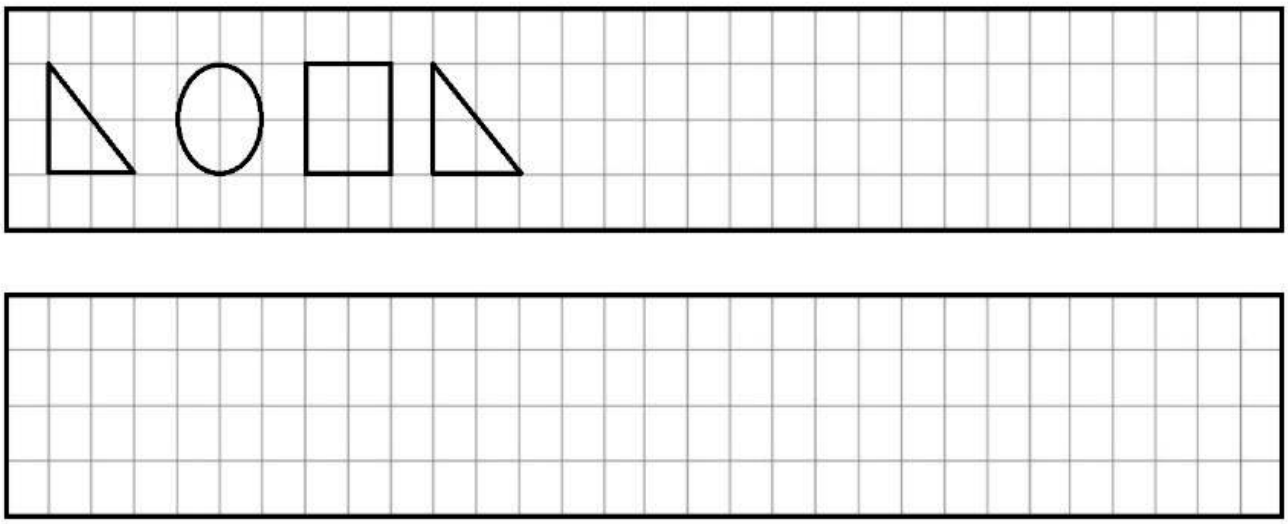

Completa la serie de figuras geométricas en su mismo orden:

.....

.....

Vicente Molinero Claramunt

(1º_Fig_14) Componer y descomponer formas básicas combinadas.

COLOREA LAS FORMAS DE LA FIGURA:

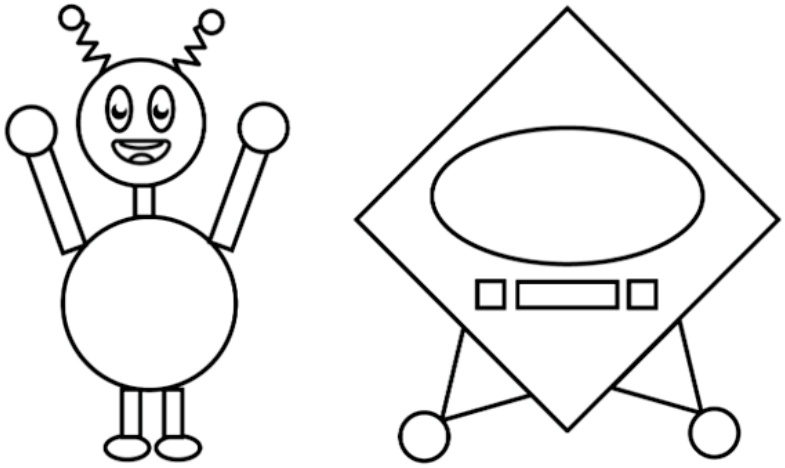

ROMBO
Rombo

CÍRCULO
Círculo

RECTÁNGULO
Rectángulo

TRIÁNGULO
Triángulo

CUADRADO
Cuadrado

ÓVALO
Óvalo

.....

.....

Vicente Molinero Claramunt

(1º_Fig_14) Componer y descomponer formas básicas combinadas.

COLOREA LAS FORMAS DE LA FIGURA:

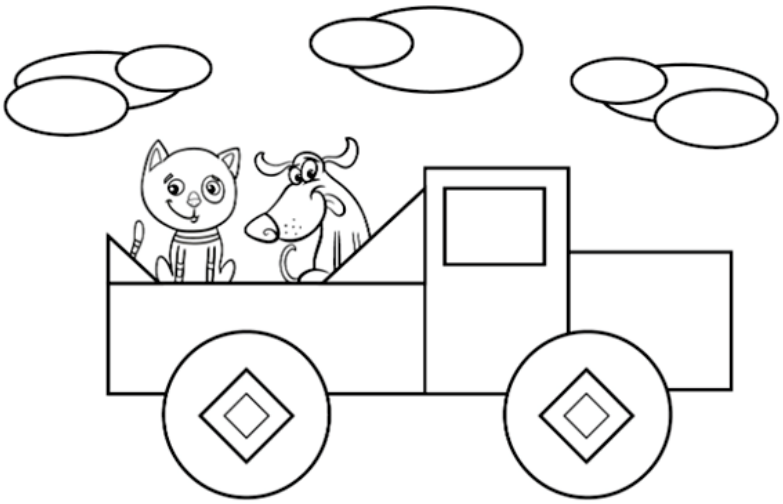

ROMBO
Rombo

TRIÁNGULO
Triángulo

CUADRADO
Cuadrado

ÓVALO
Óvalo

RECTÁNGULO
Rectángulo

CÍRCULO
Círculo

.....

.....

Vicente Molinero Claramunt

(1º_Fig_15) Reconocer y describir formas geométricas básicas en objetos del entorno.

Piensa y escribe objetos que tienen la misma forma:

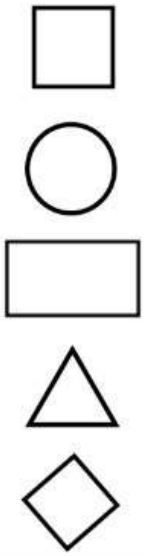

.....

.....

Vicente Molinero Claramunt

(1º_Fig_15) Reconocer y describir formas geométricas básicas en objetos del entorno.

Escribe la forma geométrica que representan los objetos:

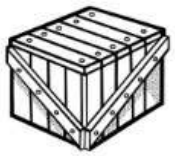

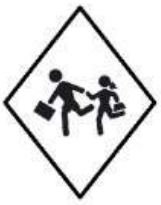

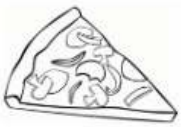

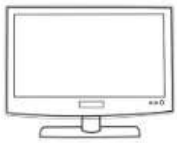

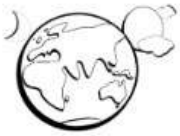

.....

.....

Vicente Molinero Claramunt