CUADERNO PDF

2º EDUCACIÓN PRIMARIA

FORMAS PLANAS

WWW.MATEMATICASINCLUSIVAS.COM

(2º_Fig_01) Clasificar y dibujar una serie de líneas: Recta - Curva.

Observa las líneas y escribe: recta y curva

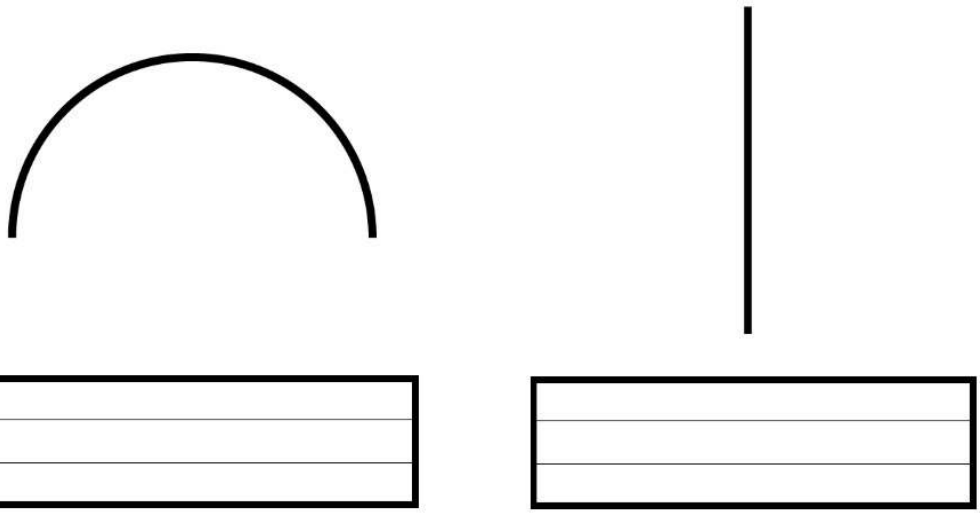

.....

.....

Vicente Molinero Claramunt

(2º_Fig_01) Clasificar y dibujar una serie de líneas: Recta - Curva.

Dibuja en la cuadrícula: 2 líneas rectas y 2 líneas curvas

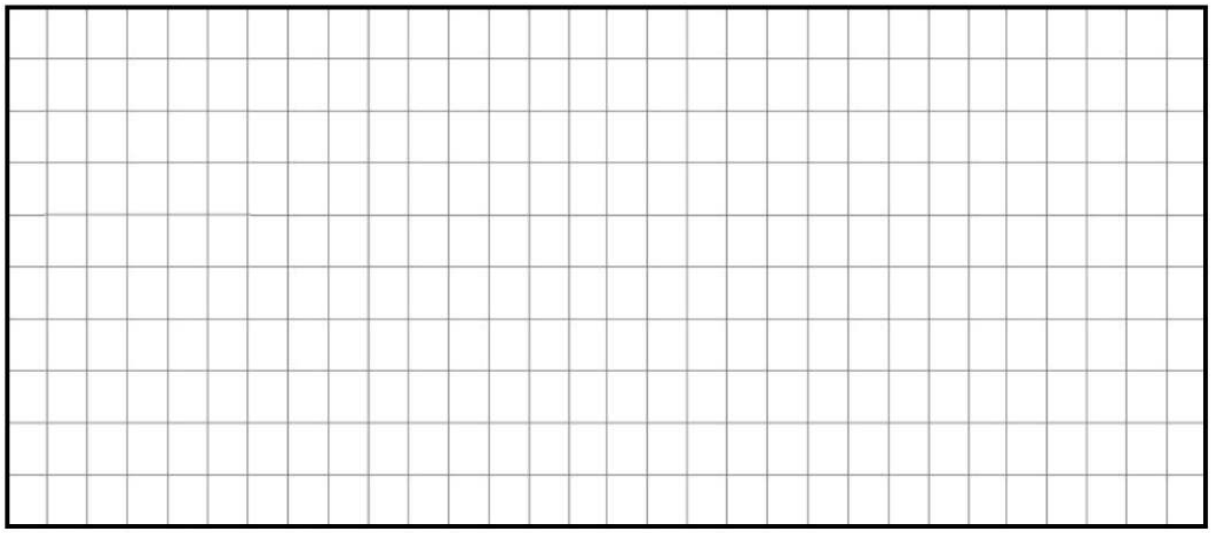

.....

.....

Vicente Molinero Claramunt

(2º_Fig_02) Clasificar y dibujar una serie de líneas: Abierta - Cerrada.

Observa las líneas y escribe: abierta y cerrada

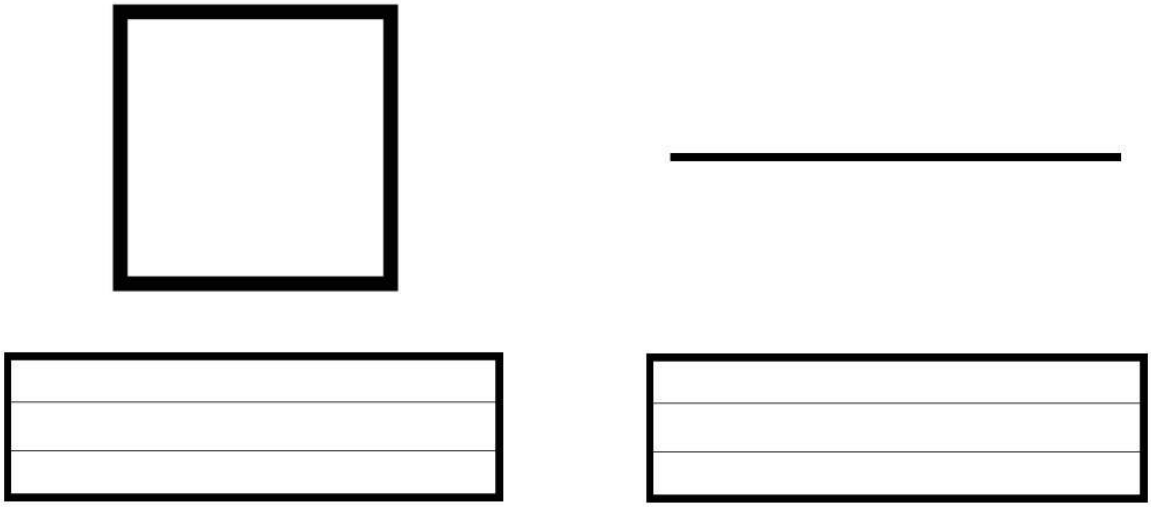

.....

.....

Vicente Molinero Claramunt

(2º_Fig_02) Clasificar y dibujar una serie de líneas: Abierta - Cerrada.

Observa las líneas y escribe: abierta y cerrada

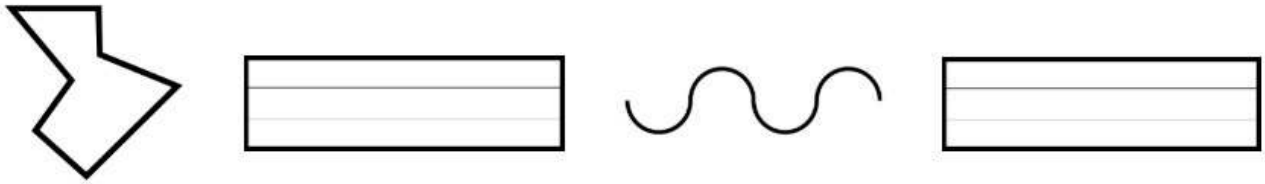

Ahora dibuja dos líneas abiertas y una línea cerrada:

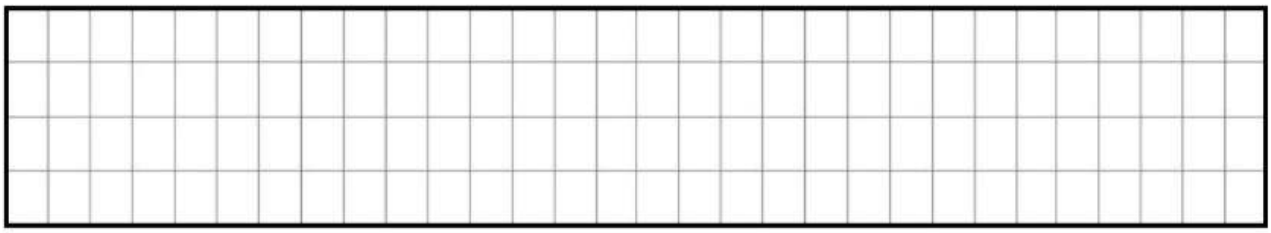

.....

.....

Vicente Molinero Claramunt

(2º_Fig_03) Clasificar y dibujar una serie de líneas: Abierta - Cerrada - Recta - Curva.

Observa la línea y rodea cómo es:

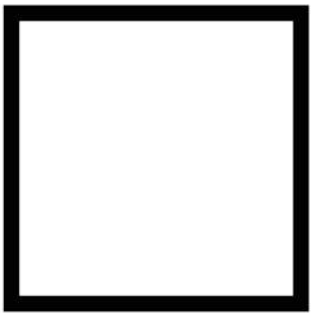

curva

cerrada

abierta

recta

.....

.....

Vicente Molinero Claramunt

(2º_Fig_03) Clasificar y dibujar una serie de líneas: Abierta - Cerrada - Recta - Curva.

Dibuja una línea recta abierta y una línea curva cerrada

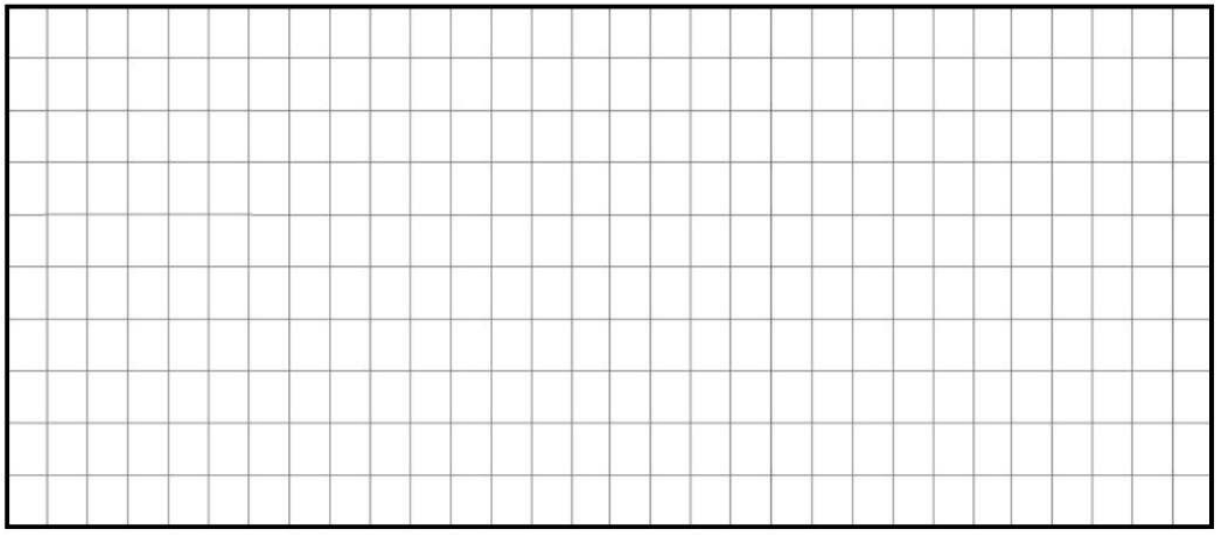

.....

.....

Vicente Molinero Claramunt

(2º_Fig_04) Clasificar y dibujar una serie de líneas: Recta - Curva - Mixta - Poligonal.

Observa las líneas y escribe: recta, curva, mixta y poligonal

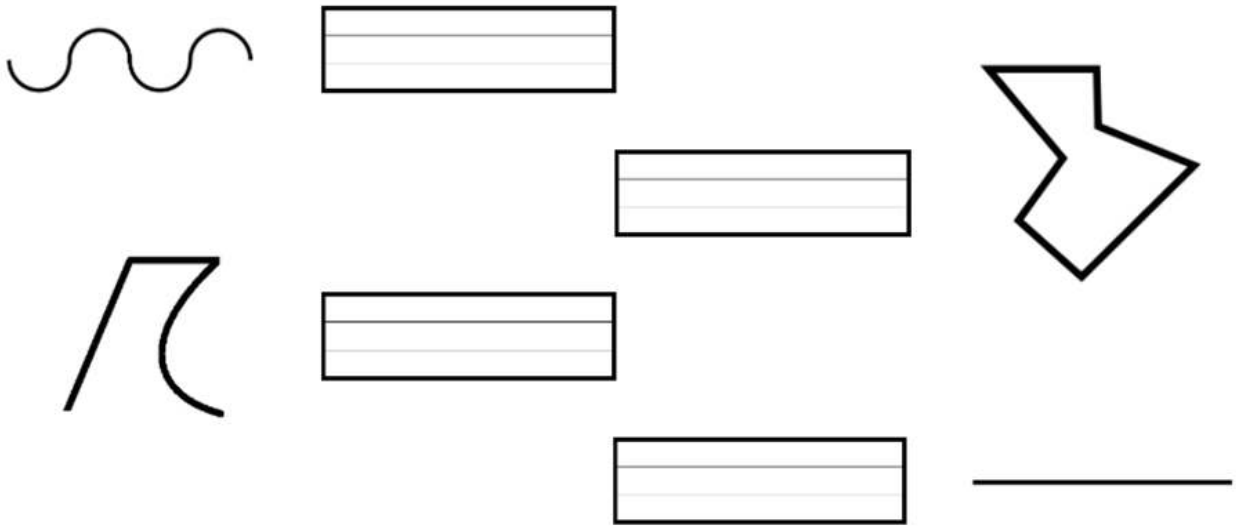

.....

.....

Vicente Molinero Claramunt

(2º_Fig_04) Clasificar y dibujar una serie de líneas: Recta - Curva - Mixta - Poligonal.

Dibuja en la cuadrícula unas líneas: recta, curva, mixta y poligonal

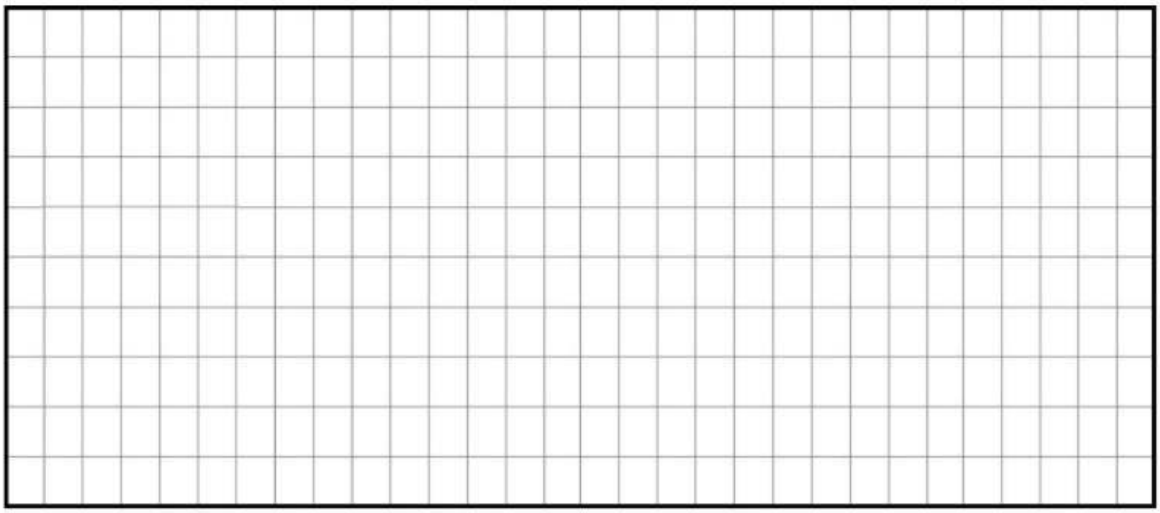

.....

.....

Vicente Molinero Claramunt

(2º_Fig_05) Clasificar y dibujar una serie de líneas: Vertical - Horizontal - Inclinada.

Observa las líneas y escribe: vertical, horizontal e inclinada

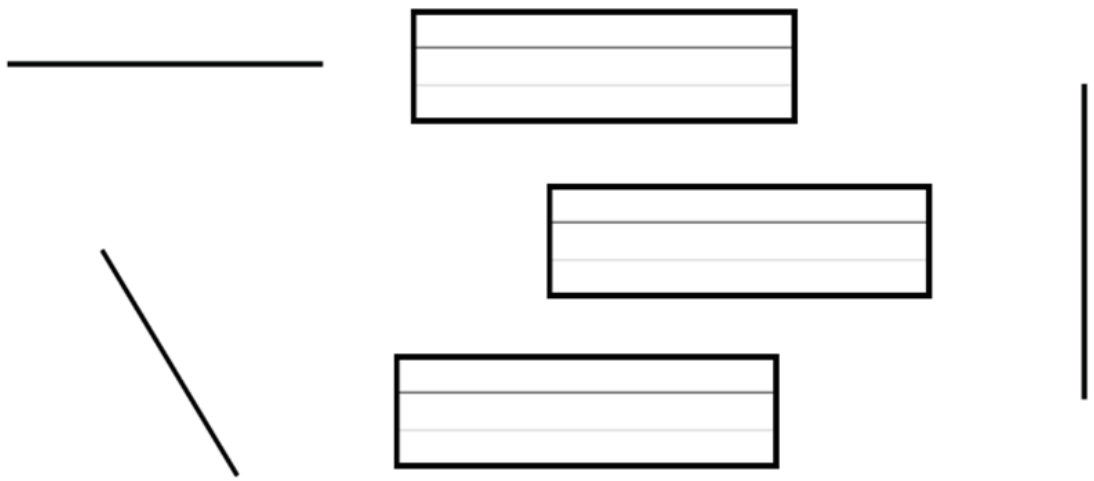

.....

.....

Vicente Molinero Claramunt

(2º_Fig_05) Clasificar y dibujar una serie de líneas: Vertical - Horizontal - Inclinada.

Identifica y colorea las líneas verticales, horizontales e inclinadas:

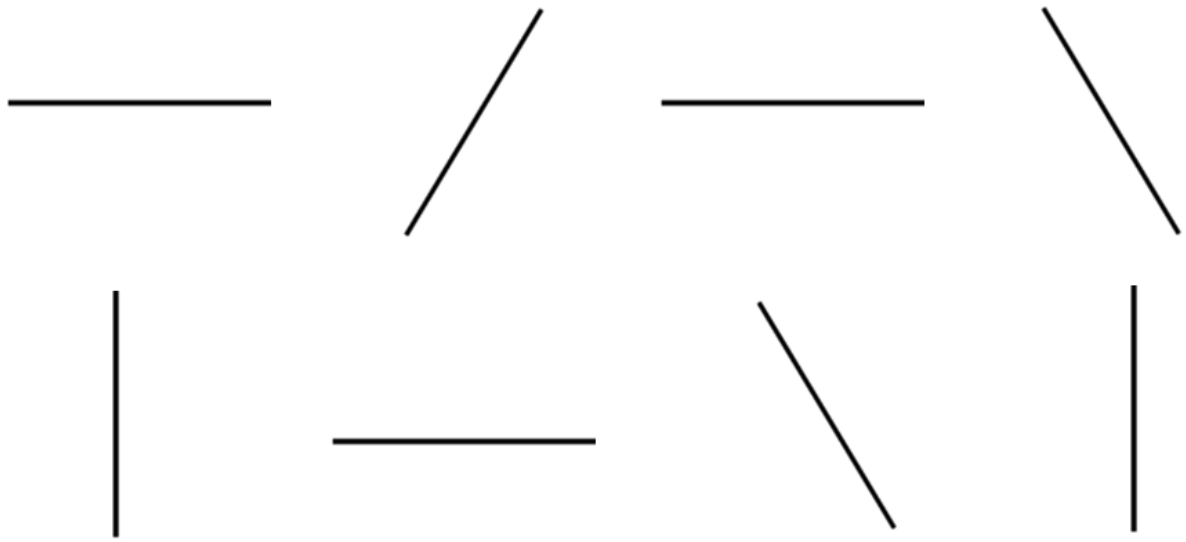

.....

.....

Vicente Molinero Claramunt

(2º _Fig_06) Clasificar y dibujar figuras por su forma: Polígonos - No polígonos.

Redondea solamente las figuras que sean poligonales:

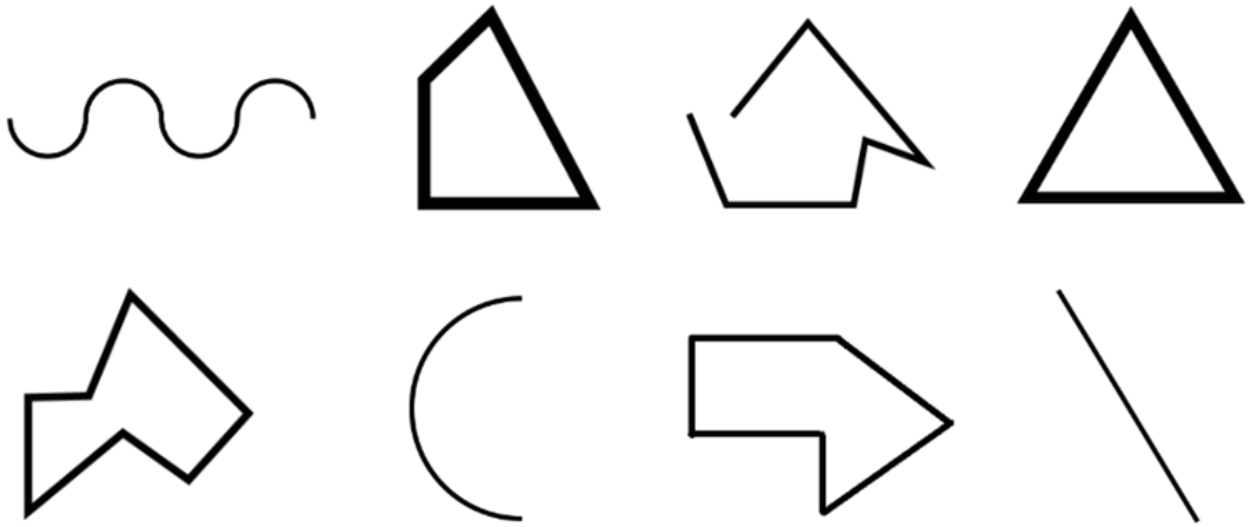

.....

.....

Vicente Molinero Claramunt

(2º _Fig_06) Clasificar y dibujar figuras por su forma: Polígonos - No polígonos.

Redondea solamente las figuras que sean no poligonales:

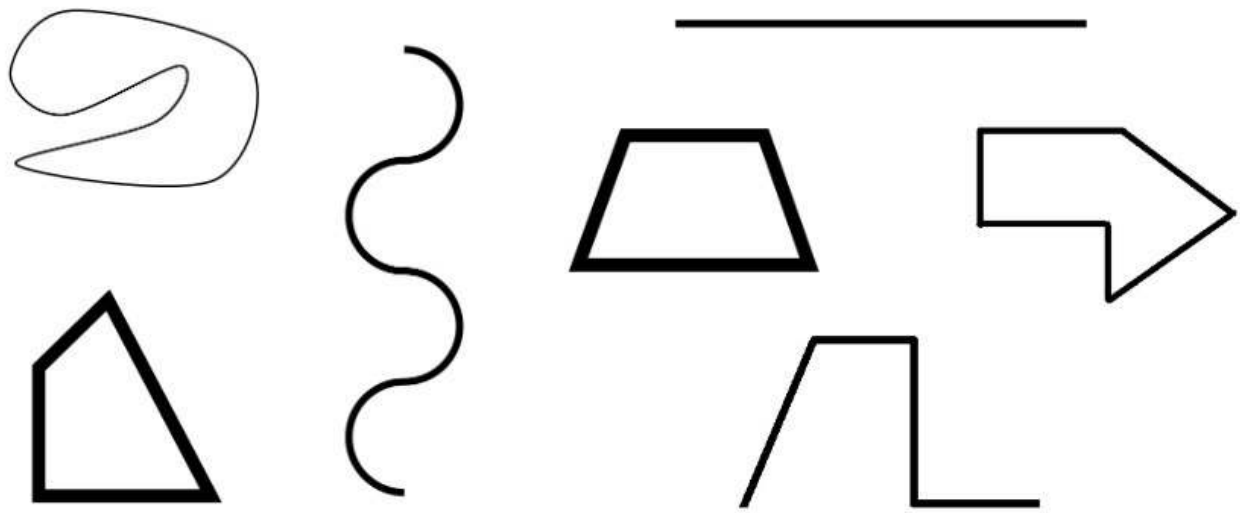

.....

.....

Vicente Molinero Claramunt

(2°_Fig_07) Identificar los elementos del polígono: Lado - Vértice.

Identifica y cuenta los lados y los vértices del polígono:

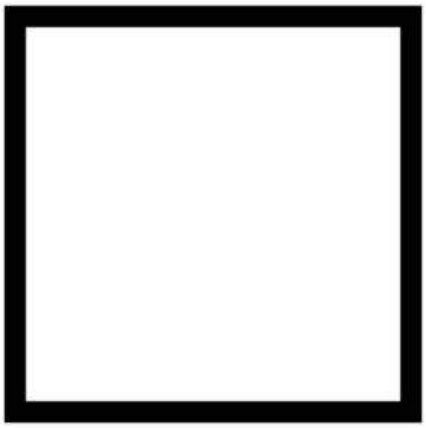

Es un

Tiene lados

Tiene vértices

.....

.....

Vicente Molinero Claramunt

(2°_Fig_07) Identificar los elementos del polígono: Lado - Vértice.

Identifica y cuenta los lados y los vértices del polígono:

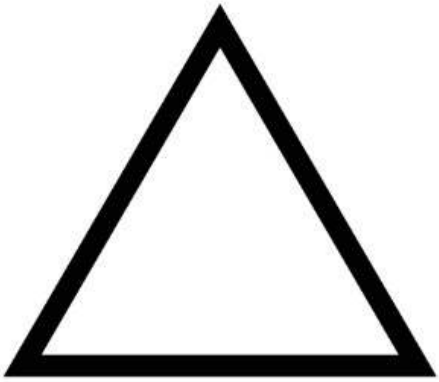

Es un

Tiene lados

Tiene vértices

.....

.....

Vicente Molinero Claramunt

(2º _Fig_08) Reconocer formas geométricas regulares: Triángulo.

Observa las formas y colorea el triángulo:

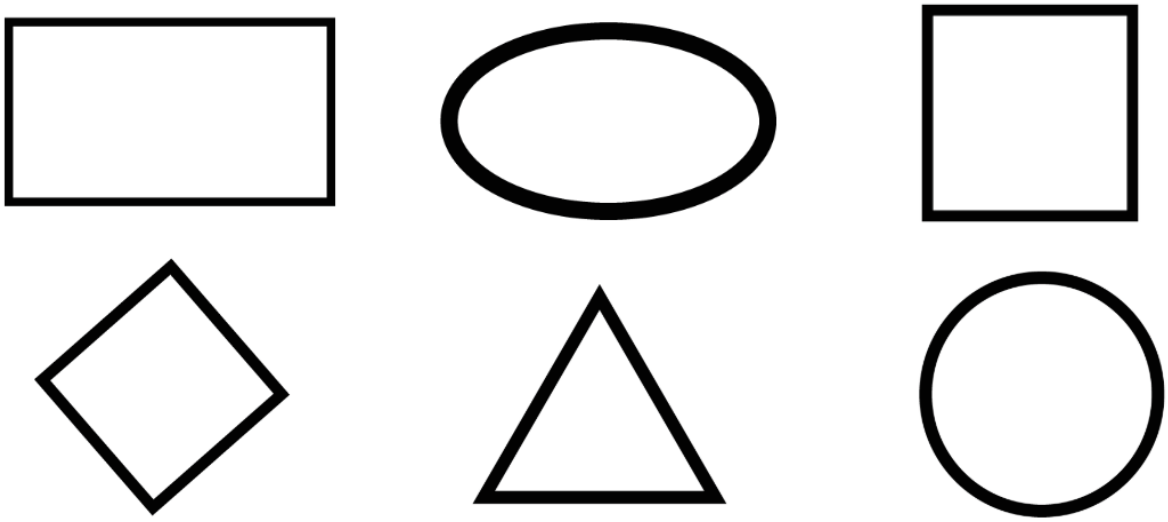

.....

.....

Vicente Molinero Claramunt

(2º _Fig_08) Reconocer formas geométricas regulares: Triángulo.

Colorea en el tangram solamente los triángulos:

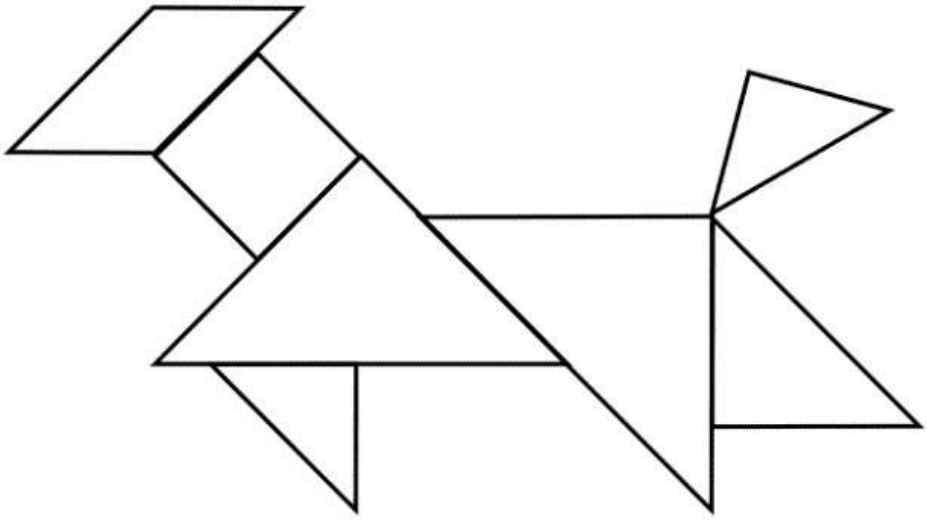

.....

.....

Vicente Molinero Claramunt

(2º _Fig_09) Reconocer formas geométricas regulares: Cuadrilátero.

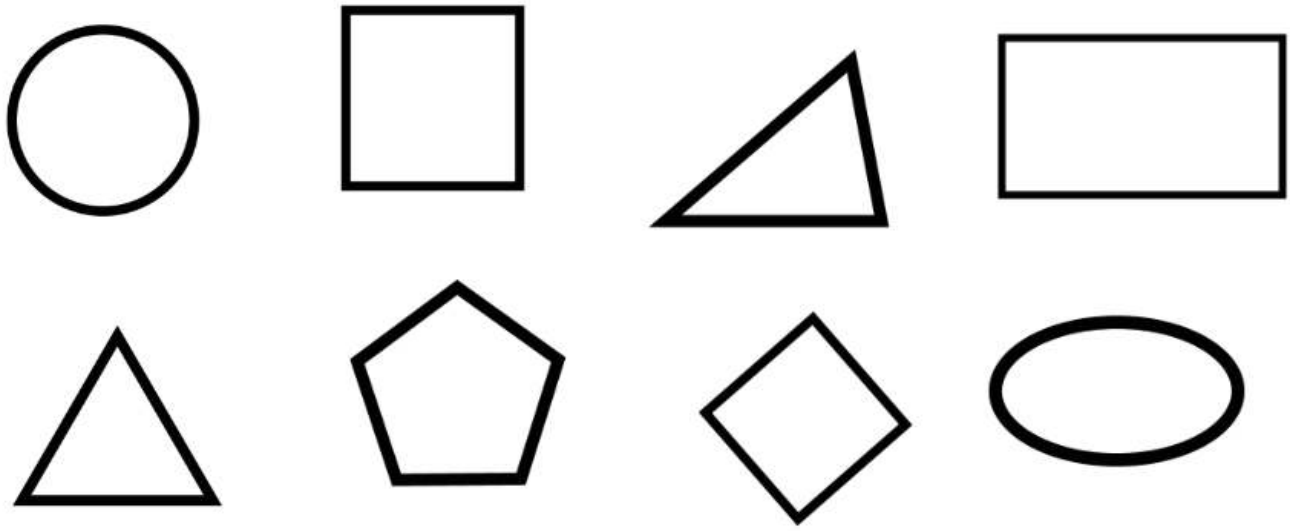

Observa las formas y colorea solamente los cuadriláteros:

.....

.....

Vicente Molinero Claramunt

(2º _Fig_09) Reconocer formas geométricas regulares: Cuadrilátero.

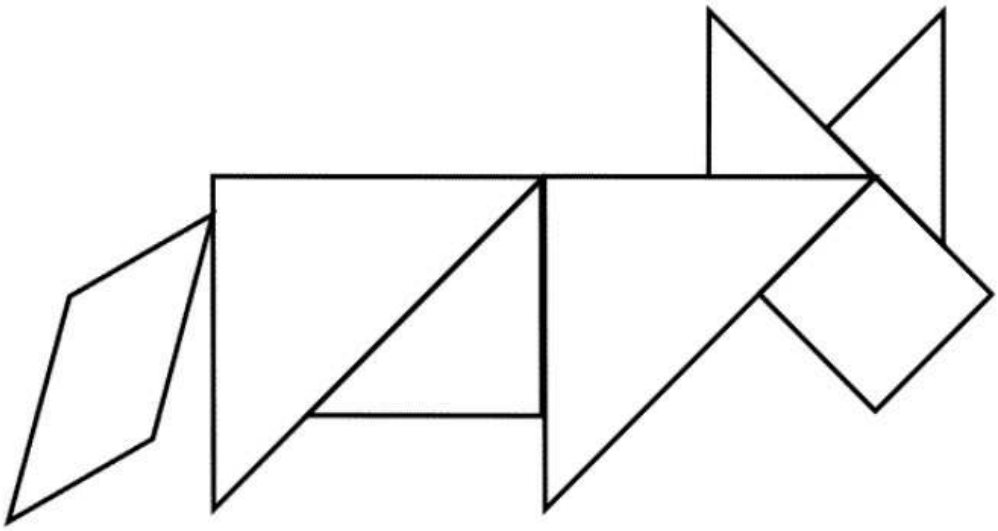

Colorea en el tangram solamente los cuadriláteros:

.....

.....

Vicente Molinero Claramunt

(2º _Fig_10) Diferenciar formas geométricas por su número de lados: Triángulo - Cuadrilátero.

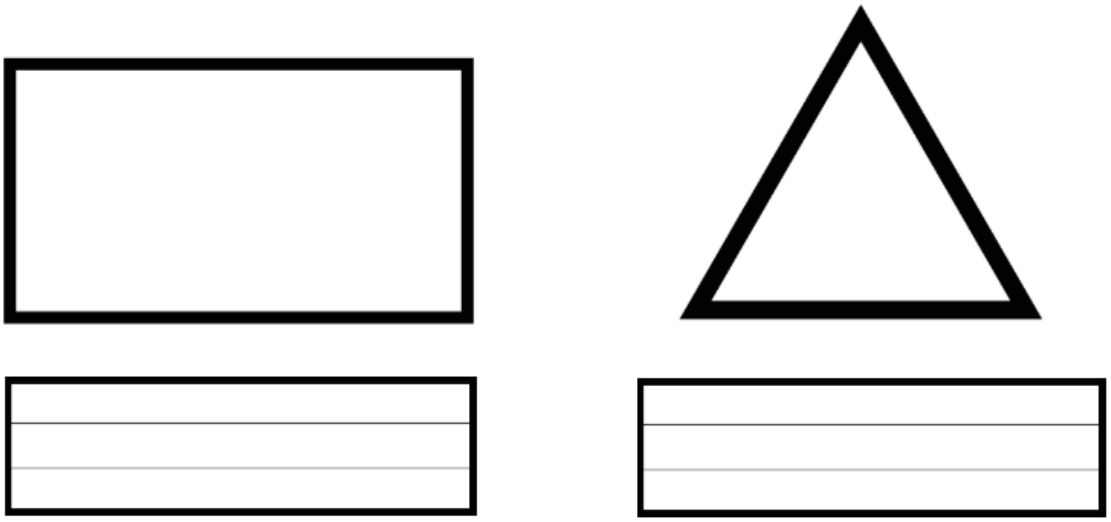

Cuenta los lados, escribe triángulo y cuadrilátero y colorea:

.....

.....

Vicente Molinero Claramunt

(2º _Fig_10) Diferenciar formas geométricas por su número de lados: Triángulo - Cuadrilátero.

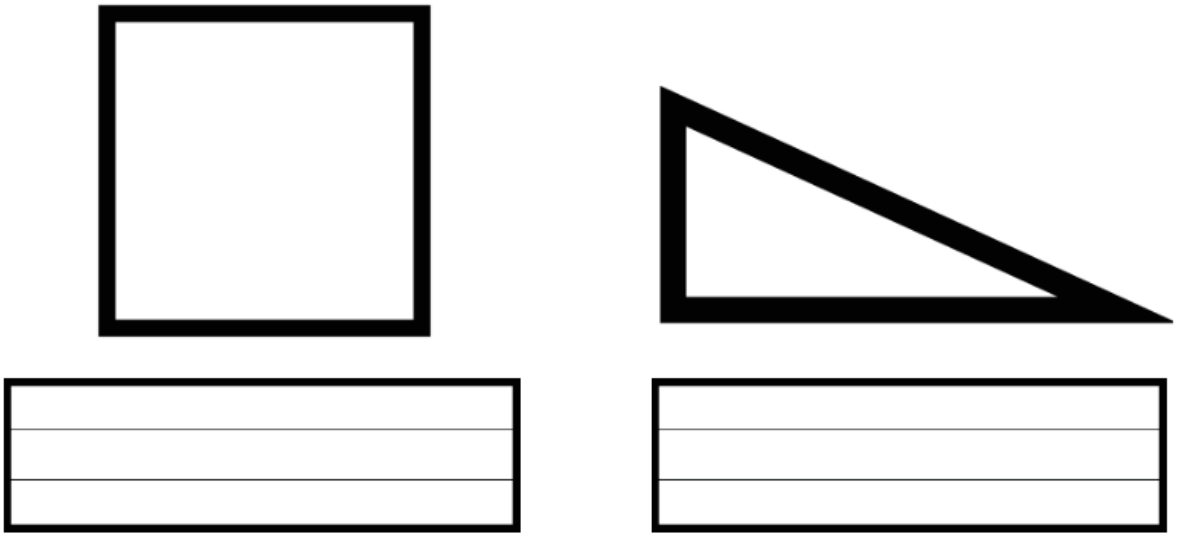

Cuenta los lados, escribe triángulo y cuadrilátero y colorea:

.....

.....

Vicente Molinero Claramunt

(2°_Fig_11) Reconocer formas geométricas regulares: Pentágono.

Cuenta los lados y colorea solamente el pentágono:

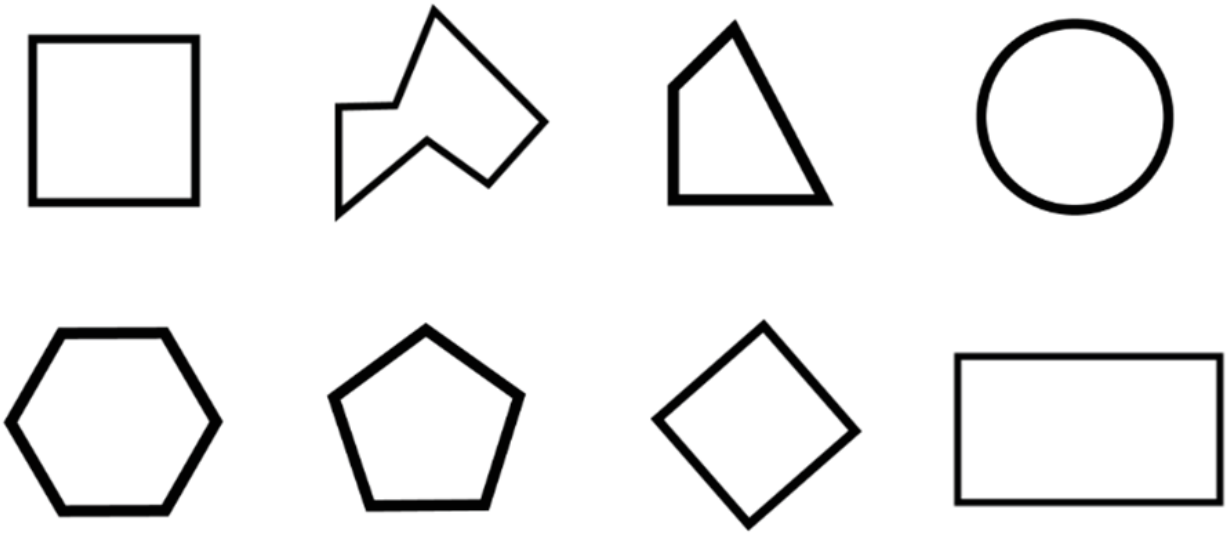

.....

.....

Vicente Molinero Claramunt

(2°_Fig_11) Reconocer formas geométricas regulares: Pentágono.

Cuenta los lados y colorea solamente el pentágono:

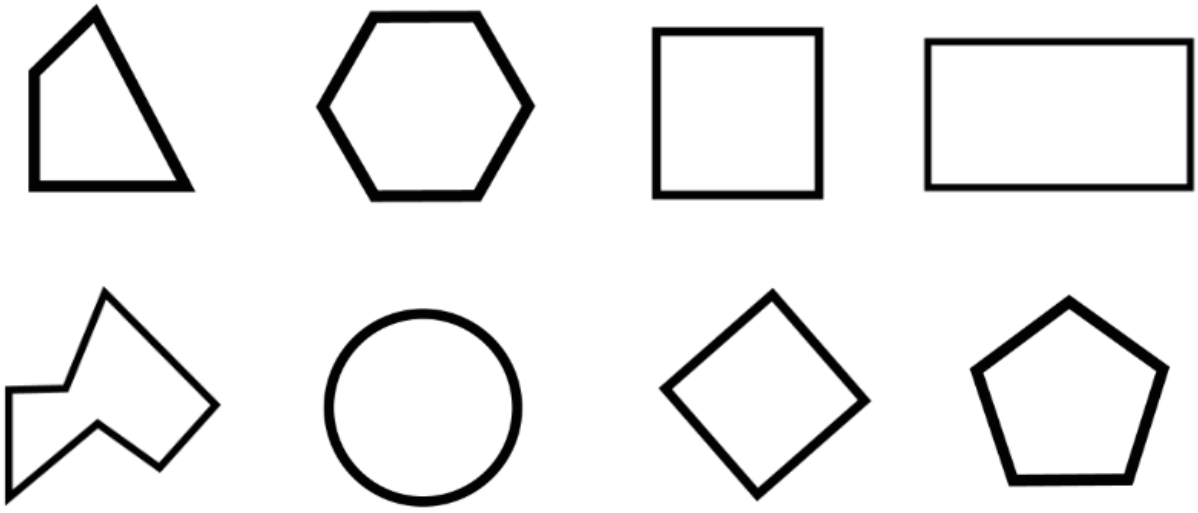

.....

.....

Vicente Molinero Claramunt

(2°_Fig_12) Reconocer formas geométricas regulares: Hexágono.

Cuenta los lados y colorea solamente el hexágono:

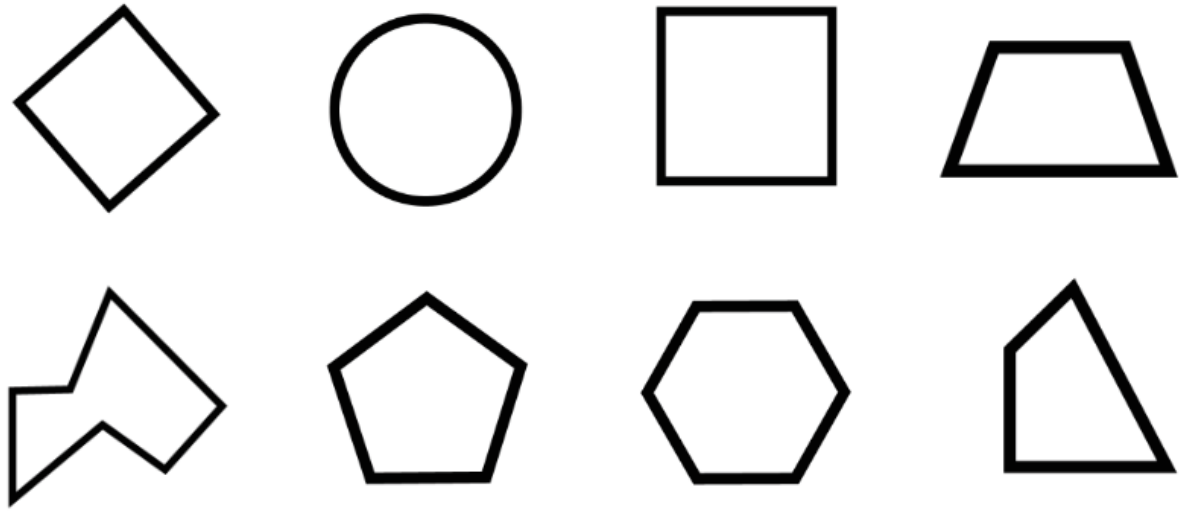

.....

.....

Vicente Molinero Claramunt

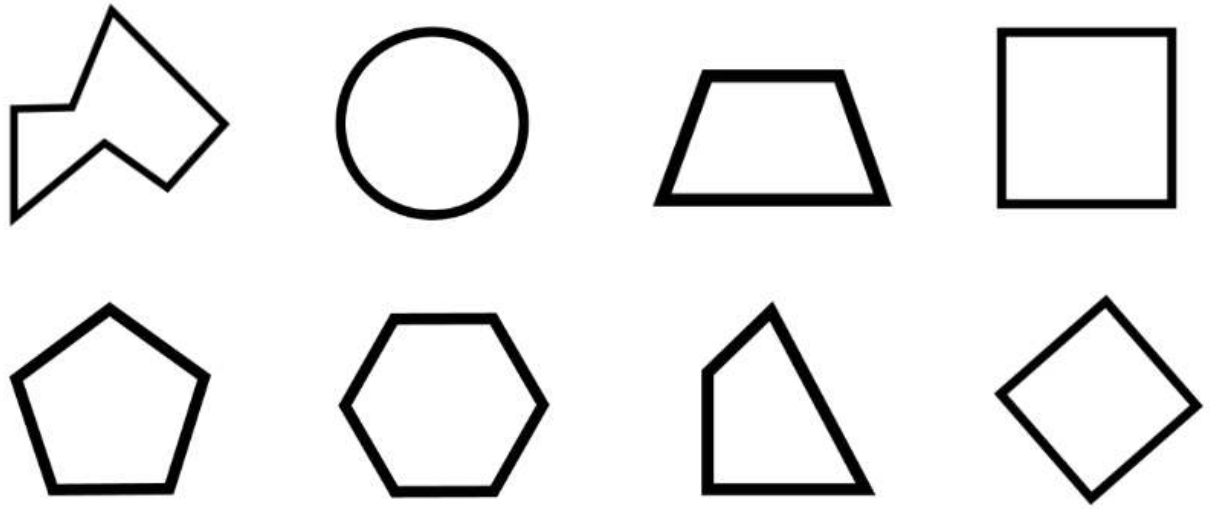

(2°_Fig_12) Reconocer formas geométricas regulares: Hexágono.

Cuenta los lados y colorea solamente el hexágono:

.....

.....

Vicente Molinero Claramunt

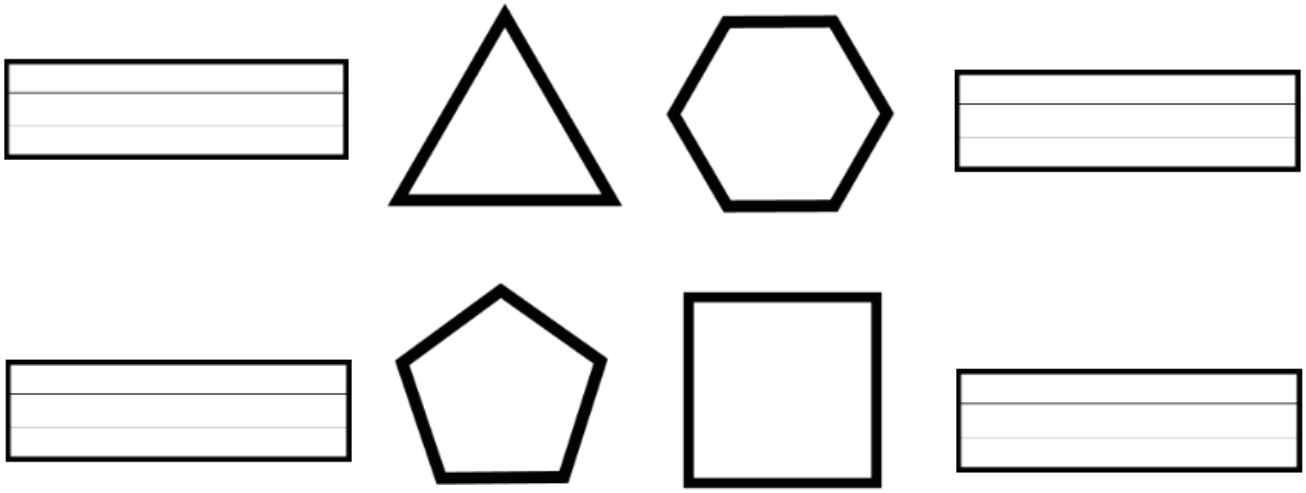

(2°_Fig_13) Diferenciar formas geométricas por su número de lados: Triángulo- Cuadrilátero- Pentágono- Hexágono.

Cuenta los lados y escribe: triángulo, cuadrilátero, pentágono y hexágono:

.....

.....

Vicente Molinero Claramunt

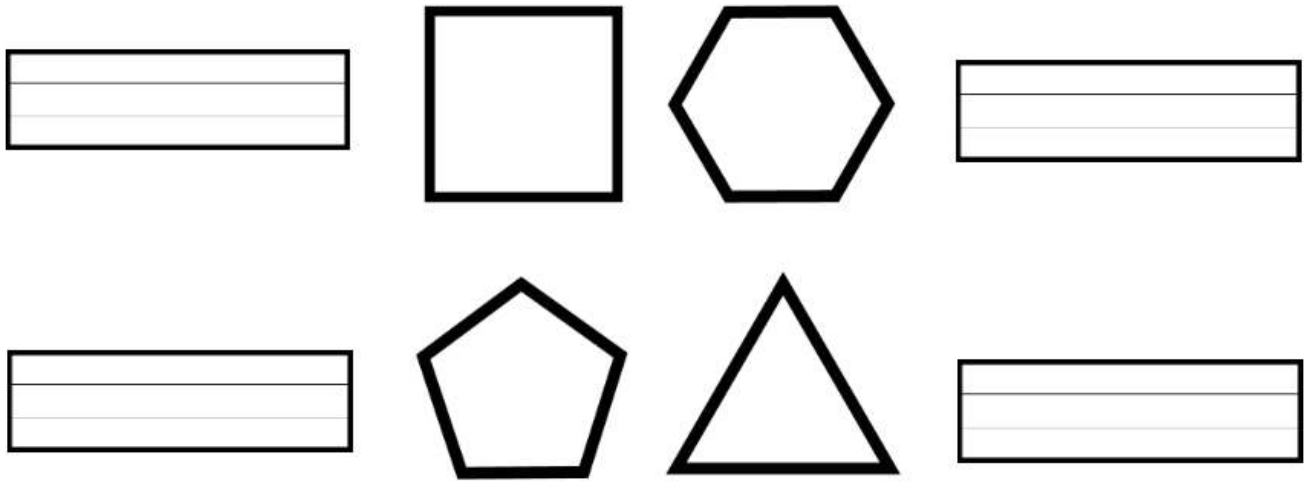

(2°_Fig_13) Diferenciar formas geométricas por su número de lados: Triángulo- Cuadrilátero- Pentágono- Hexágono.

Cuenta los lados y escribe: triángulo, cuadrilátero, pentágono y hexágono:

.....

.....

Vicente Molinero Claramunt

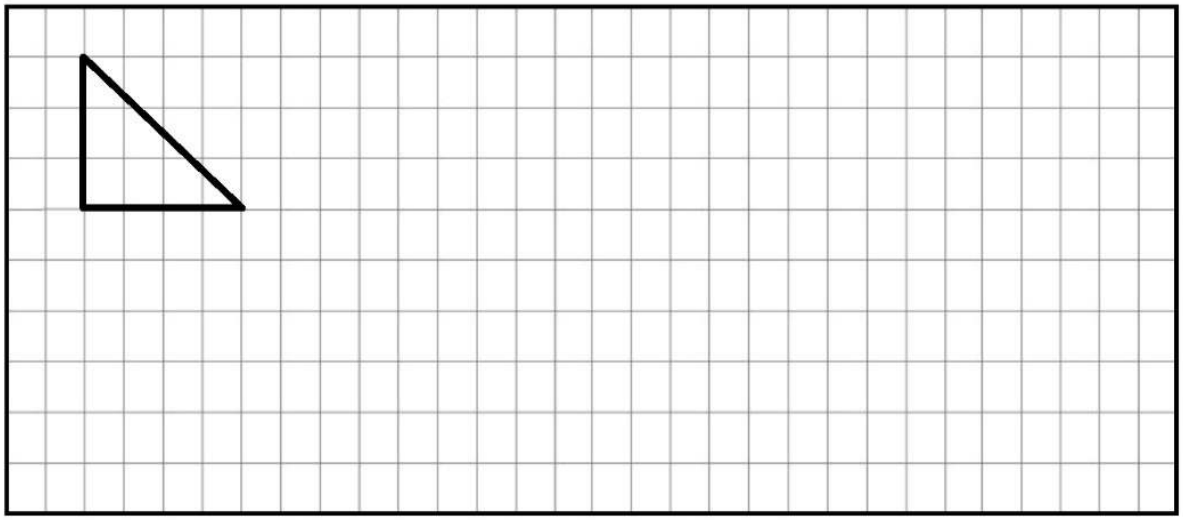

(2°_Fig_14) Construir sencillas formas geométricas Triángulo.

Dibuja unos triángulos utilizando la cuadrícula:

.....

.....

Vicente Molinero Claramunt

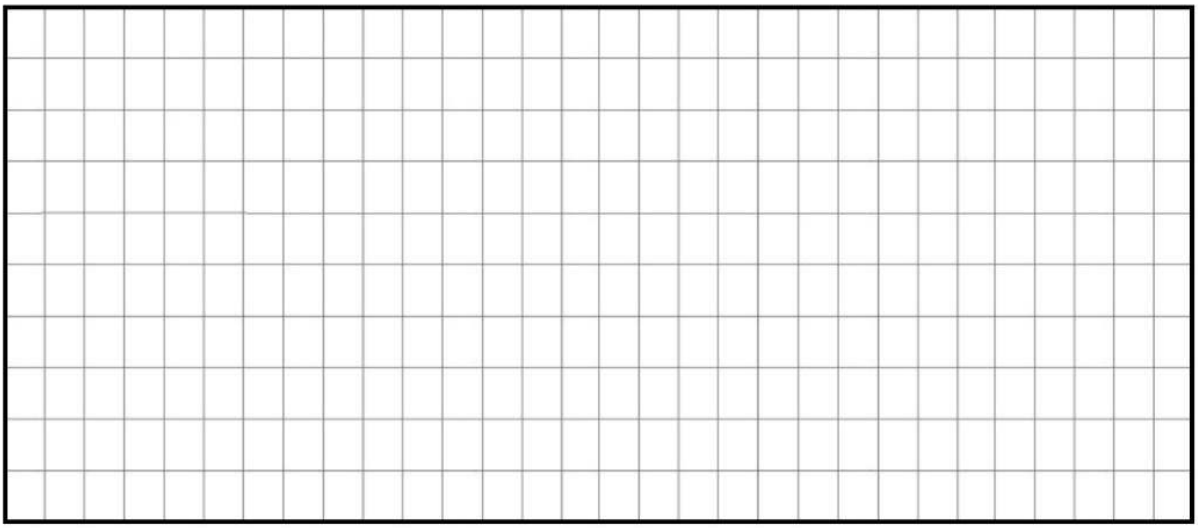

(2°_Fig_14) Construir sencillas formas geométricas Triángulo.

Dibuja unos triángulos utilizando la cuadrícula:

.....

.....

Vicente Molinero Claramunt

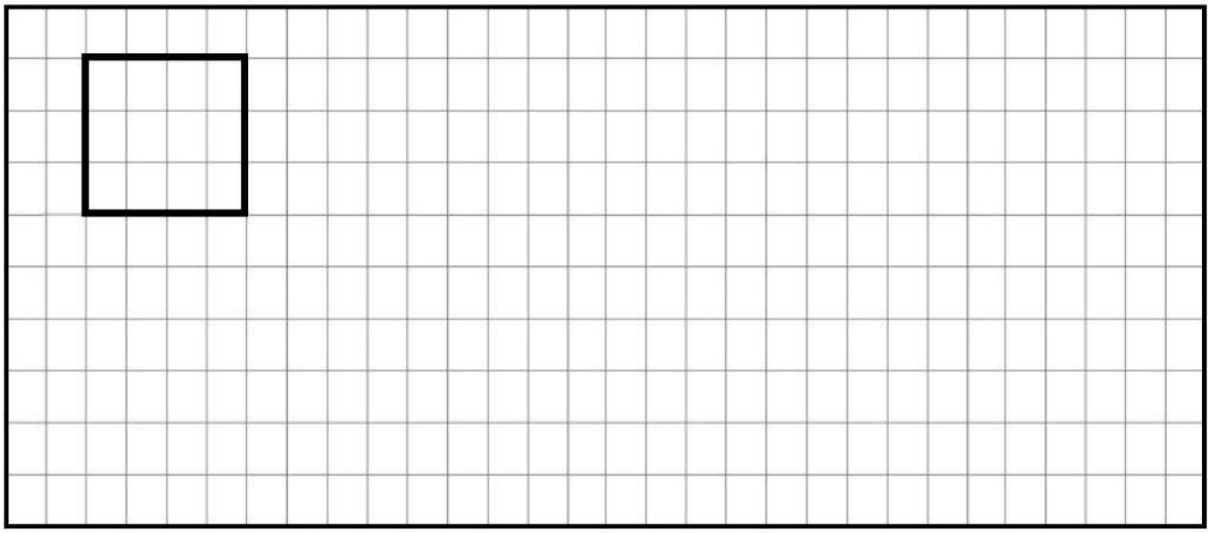

(2º _Fig_15) Construir sencillas formas geométricas: Cuadrado - Rectángulo - Rombo.

Dibuja unos cuadrados utilizando la cuadrícula:

.....

.....

Vicente Molinero Claramunt

(2º _Fig_15) Construir sencillas formas geométricas: Cuadrado - Rectángulo - Rombo.

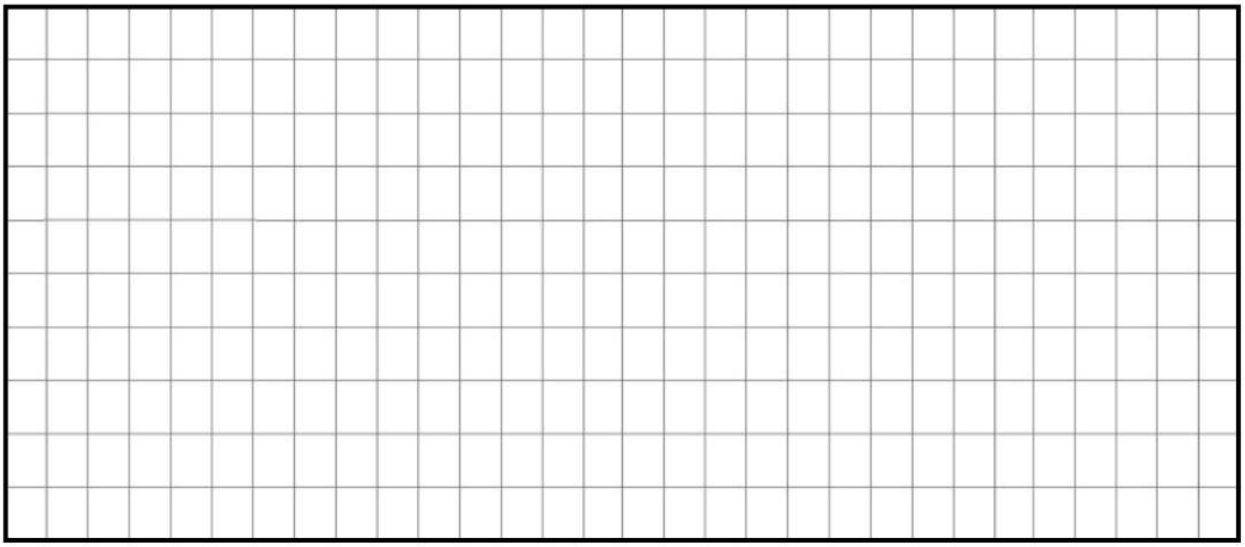

Dibuja unos cuadrados utilizando la cuadrícula:

.....

.....

Vicente Molinero Claramunt

(2°_Fig_16) Reconocer formas geométricas en el espacio: Círculo - Circunferencia.

Observa las dos figuras y escribe: circunferencia y círculo

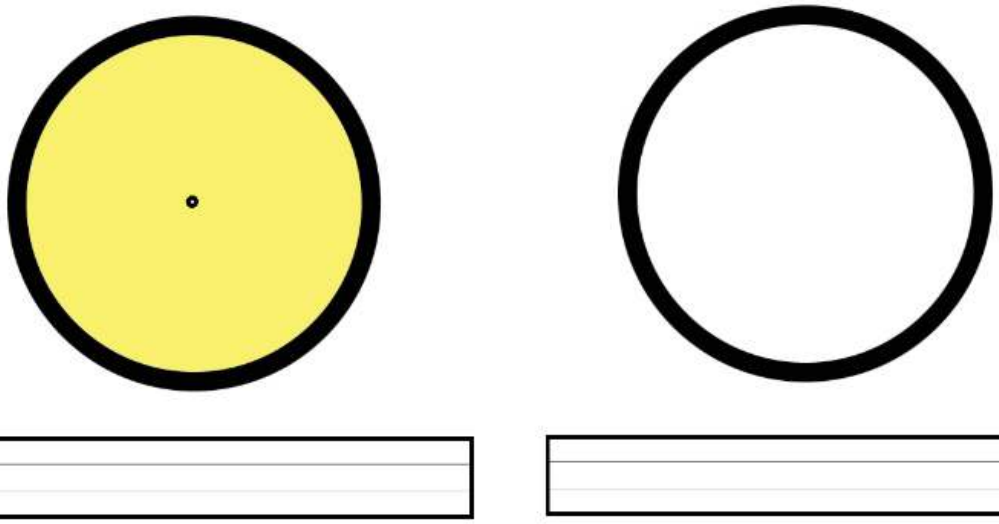

.....

.....

Vicente Molinero Claramunt

(2°_Fig_16) Reconocer formas geométricas en el espacio: Círculo - Circunferencia.

Rodea las circunferencias y tacha los círculos:

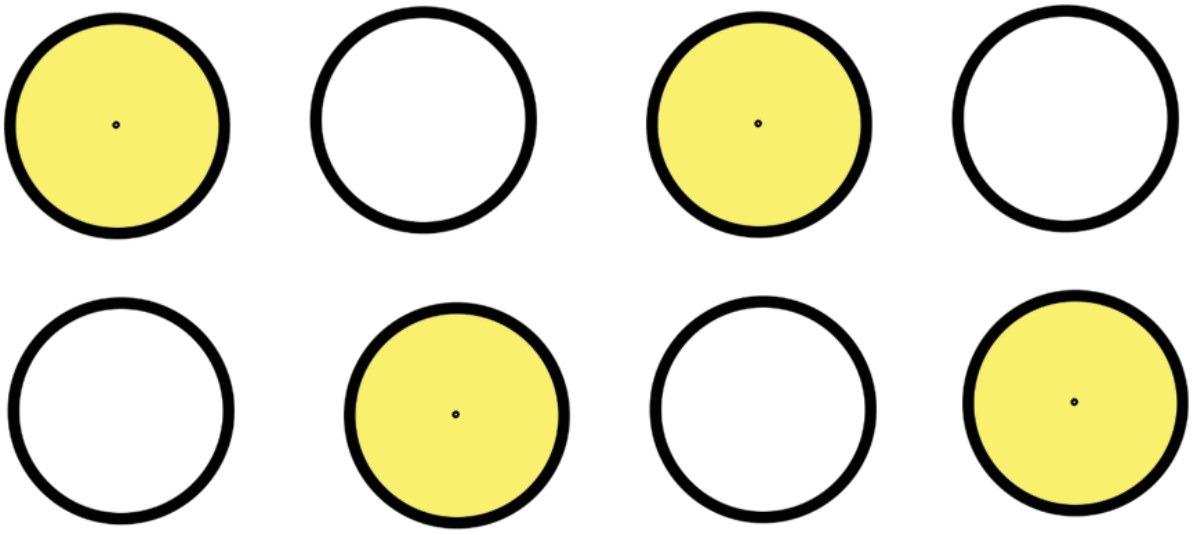

.....

.....

Vicente Molinero Claramunt

(2°_Fig_17) Completar series utilizando formas geométricas básicas.

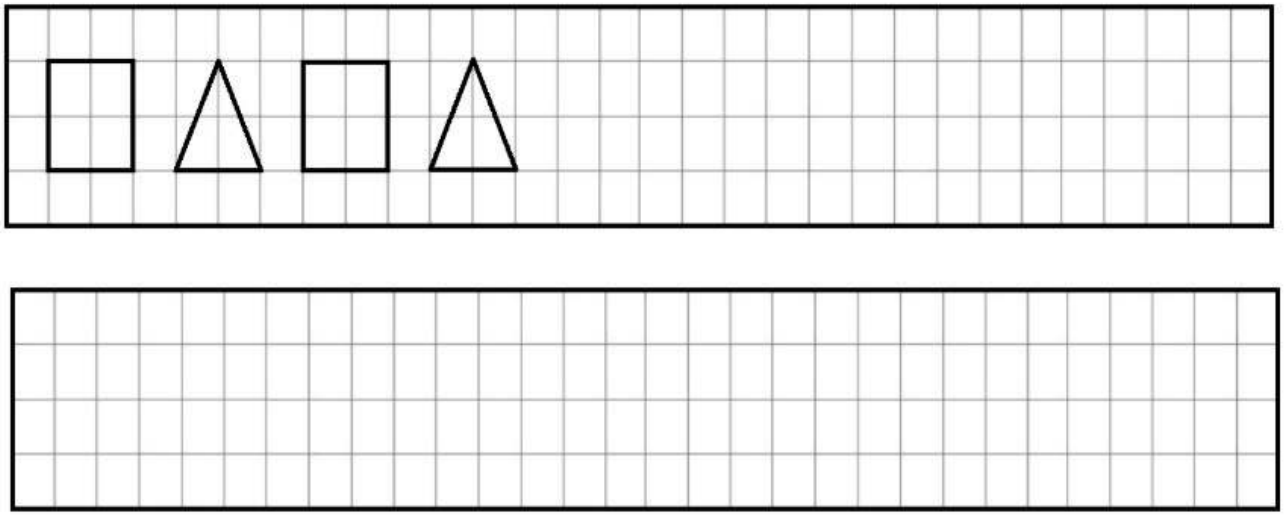

Completa la serie de figuras geométricas en su mismo orden:

.....

.....

Vicente Molinero Claramunt

(2°_Fig_17) Completar series utilizando formas geométricas básicas.

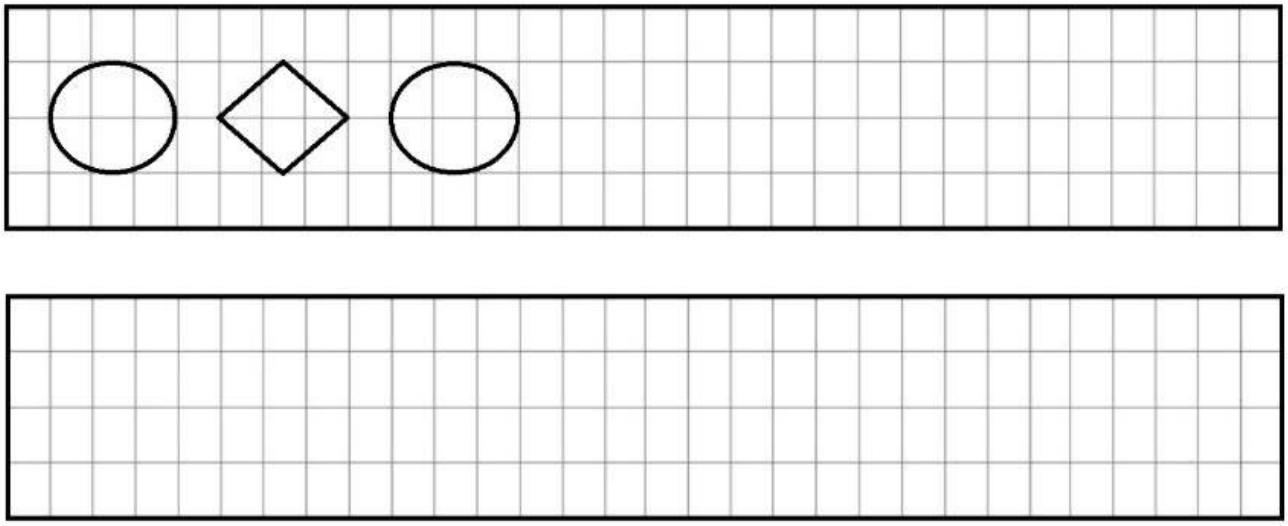

Completa la serie de figuras geométricas en su mismo orden:

.....

.....

Vicente Molinero Claramunt

(2°_Fig_18) Componer y descomponer formas básicas combinadas.

COLOREA LAS FORMAS DE LA FIGURA:

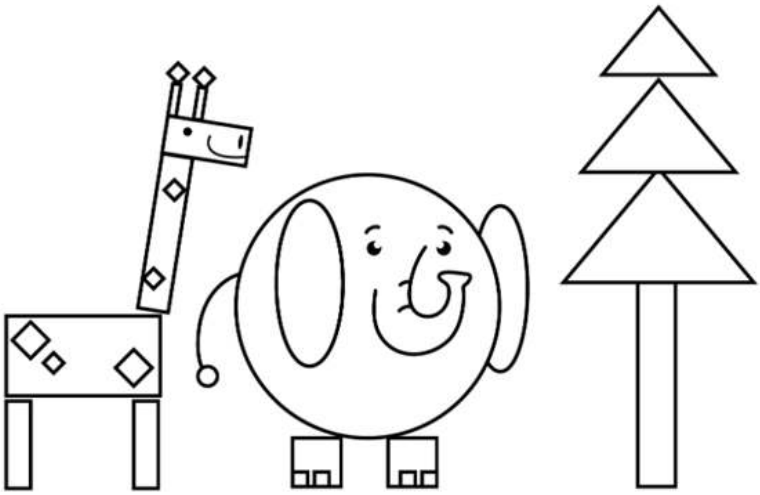

TRIÁNGULO
Triángulo

ROMBO
Rombo

ÓVALO
Óvalo

CÍRCULO
Círculo

CUADRADO
Cuadrado

RECTÁNGULO
Rectángulo

.....

.....

Vicente Molinero Claramunt

(2°_Fig_18) Componer y descomponer formas básicas combinadas.

COLOREA LAS FORMAS DE LA FIGURA:

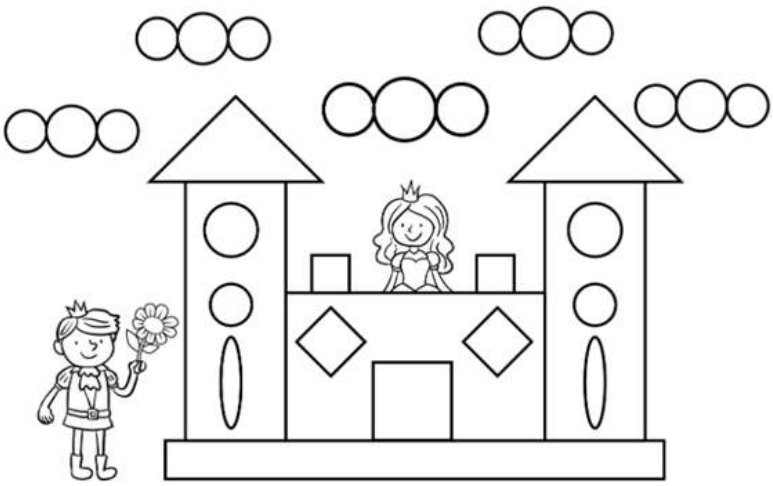

ROMBO
Rombo

CUADRADO
Cuadrado

RECTÁNGULO
Rectángulo

TRIÁNGULO
Triángulo

ÓVALO
Óvalo

CÍRCULO
Círculo

.....

.....

Vicente Molinero Claramunt

(2°_Fig_19) Reconocer y describir formas básicas en objetos del entorno:

Escribe la forma geométrica que representan los objetos:

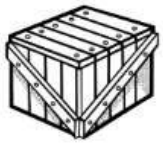

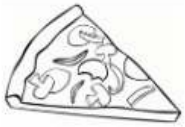

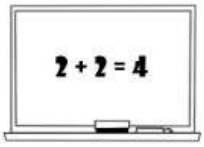

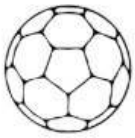

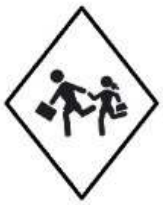

.....

.....

(2°_Fig_19) Reconocer y describir formas básicas en objetos del entorno:

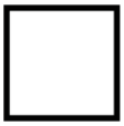

Dibuja dos objetos con forma de cuadrado:

.....

.....