CUADERNO PDF

2º EDUCACIÓN PRIMARIA

ORDINALES

1º AL 20º

WWW.MATEMATICASINCLUSIVAS.COM

(2°_Nm_199) Nombrar e identificar los números ordinales del primero (1°) al décimo (10°).

COLOREA LOS SIGUIENTES MATHSTERS SIGUIENDO SU ORDEN:

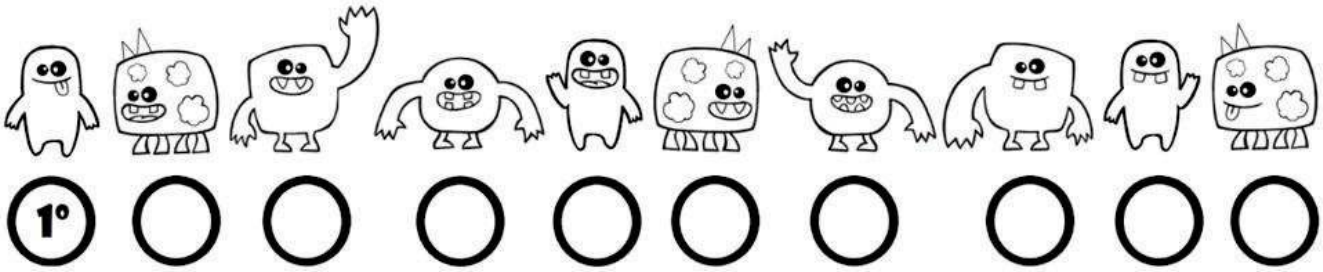

1° ○ ○ ○ ○ ○ ○ ○ ○ ○

quinto - primero - noveno - tercero - séptimo

cuarto - décimo - sexto - segundo - octavo

.....

.....

Vicente Molinero Claramunt

(2°_Nm_199) Nombrar e identificar los números ordinales del primero (1°) al décimo (10°).

COLOREA LOS SIGUIENTES MATHSTERS SIGUIENDO SU ORDEN:

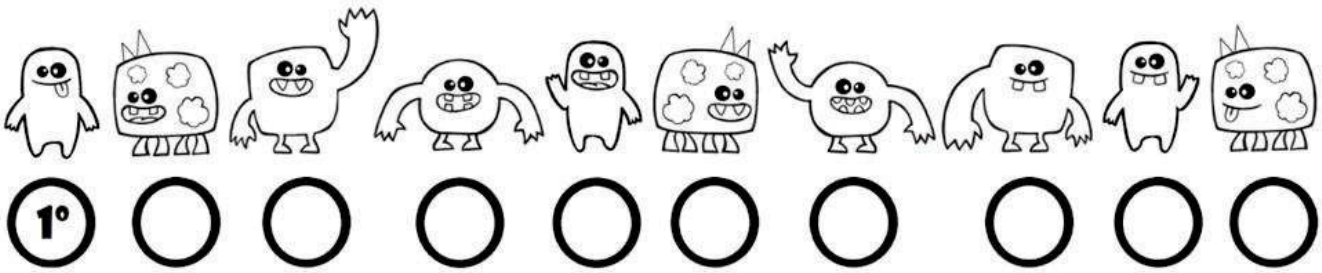

1° ○ ○ ○ ○ ○ ○ ○ ○ ○

sexto - décimo - tercero - noveno - octavo

segundo - primero - quinto - cuarto - séptimo

.....

.....

Vicente Molinero Claramunt

(2º_Nm_199..) Nombrar e identificar los números ordinales del décimo (10º) al vigésimo (20º)

Une cada número ordinal escrito en letra con su cifra numérica:

Décimo quinto	16º	Décimo noveno	11º
Décimo octavo	18º	Duodécimo	14º
Décimo tercero	15º	Undécimo	19º
Décimo sexto	17º	Vigésimo	12º
Décimo séptimo	13º	Décimo cuarto	20º

.....

.....

Escribe en letra cada número ordinal presentado en cifra numérica:

12º =	.....	18º =	.....
14º =	.....	11º =	.....
17º =	.....	16º =	.....
15º =	.....	20º =	.....
13º =	.....	19º =	.....

.....

.....

Vicente Molinero Claramunt

(2º_Nm_200) Nombrar e identificar los números ordinales del primero (1º) al vigésimo (20º).

Colorea los mathsters siguiendo su orden:

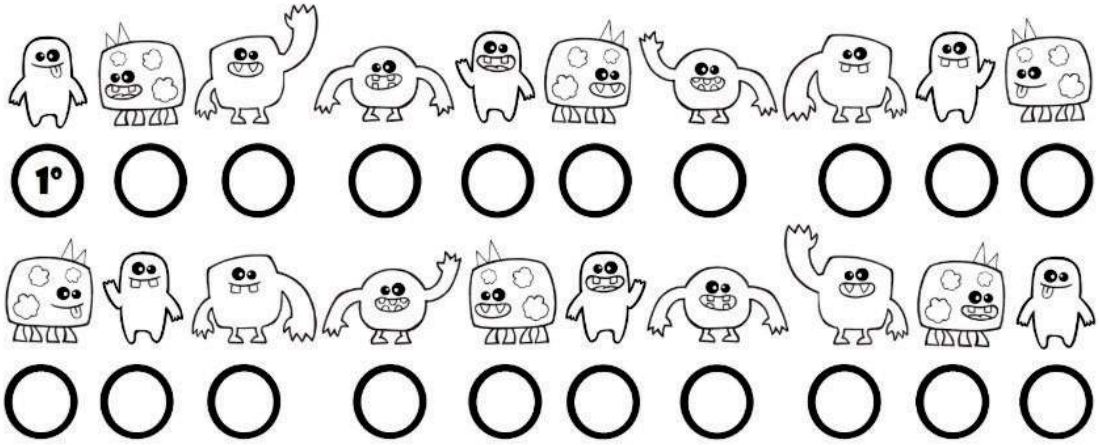

quinto - undécimo - noveno - decimoquinto - séptimo

decimonoveno - décimo - sexto - decimosegundo - octavo

.....

.....

Vicente Molinero Claramunt

(2º_Nm_200) Nombrar e identificar los números ordinales del primero (1º) al vigésimo (20º).

Colorea los mathsters siguiendo su orden:

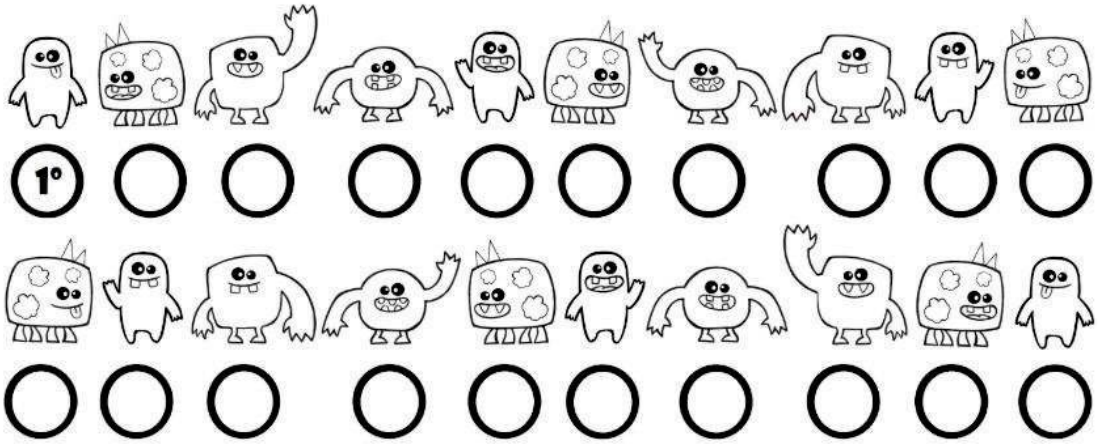

decimosexto - segundo - octavo - decimoséptimo - primero

decimoctavo - cuarto - vigésimo - decimoprimero - noveno

.....

.....

Vicente Molinero Claramunt

(2º_Nm_199.) Nombrar e identificar los números ordinales del primero (1º) al décimo (10º)

Une cada número ordinal escrito en letra con su cifra numérica:

Quinto	6º	Noveno	1º
Octavo	8º	Segundo	4º
Tercero	5º	Primero	9º
Sexto	7º	Décimo	2º
Séptimo	3º	Cuarto	10º

.....

.....

Escribe en letra cada número ordinal presentado en cifra numérica:

2º =	.....	8º =	.....
4º =	.....	1º =	.....
7º =	.....	6º =	.....
5º =	.....	10º =	.....
3º =	.....	9º =	.....

.....

.....

(2°_Nm_201) Utilizar los números ordinales para indicar el lugar que ocupa u orden en que se realiza una acción.

COLOREA LOS COCHES SEGÚN SU POSICIÓN EN LA CARRERA:

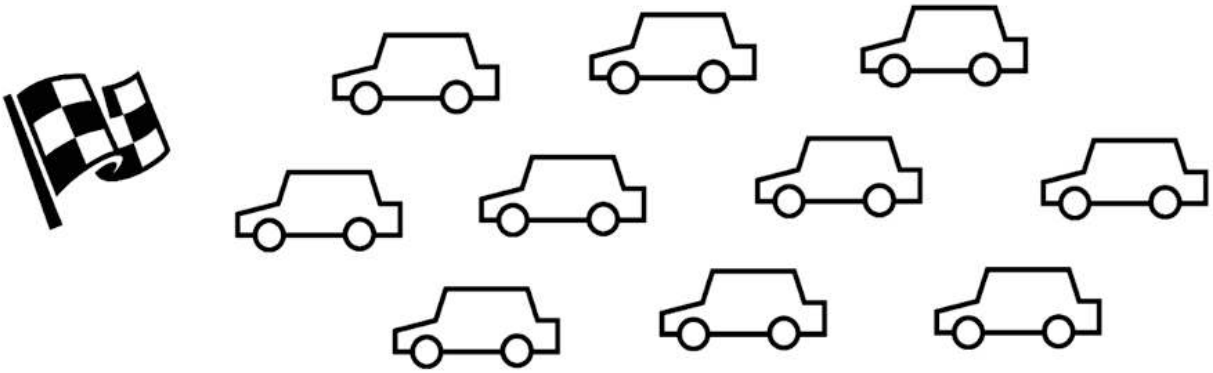

sexto - noveno - primero - décimo - cuarto

séptimo - tercero - quinto - segundo - octavo

.....

.....

Vicente Molinero Claramunt

(2°_Nm_201) Utilizar los números ordinales para indicar el lugar que ocupa u orden en que se realiza una acción.

COLOREA LOS COCHES SEGÚN SU POSICIÓN EN LA CARRERA:

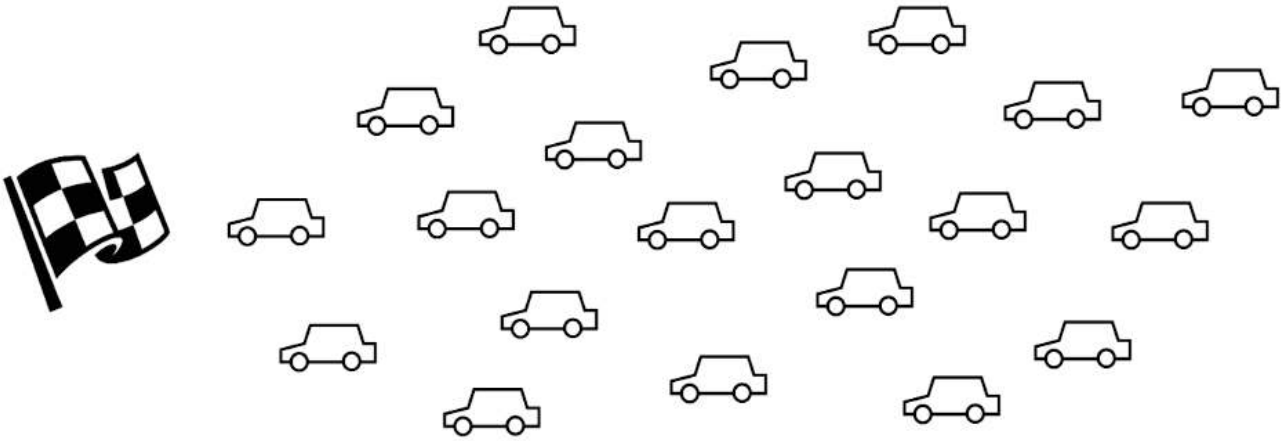

primero - sexto - décimo - vigésimo - séptimo

decimotercero - décimo - decimonoveno - duodécimo - decimoctavo

.....

.....

Vicente Molinero Claramunt

(2°_Nm_201) Utilizar los números ordinales para indicar el lugar que ocupa u orden en que se realiza una acción.

COLOREA LOS COCHES SEGÚN SU POSICIÓN EN LA CARRERA:

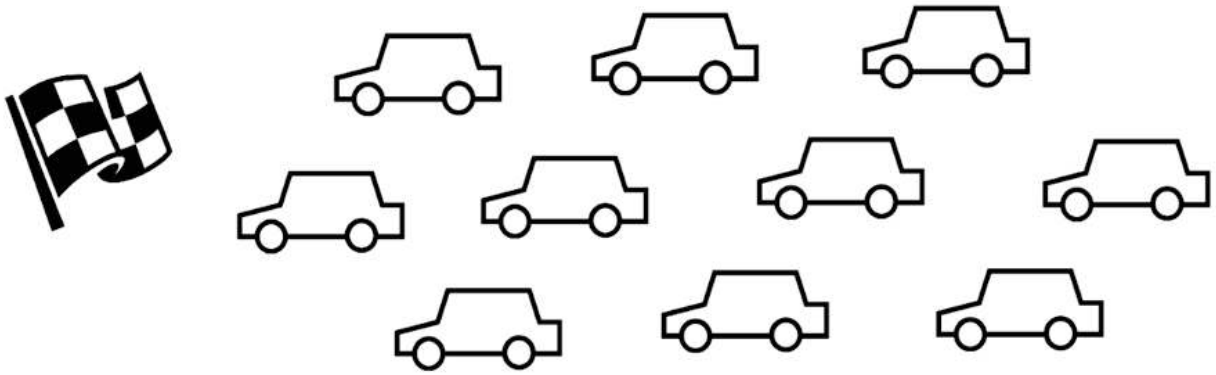

octavo - tercero - quinto - primero - décimo

cuarto - sexto - séptimo - segundo - noveno

.....

.....

Vicente Molinero Claramunt

(2°_Nm_201) Utilizar los números ordinales para indicar el lugar que ocupa u orden en que se realiza una acción.

COLOREA LOS COCHES SEGÚN SU POSICIÓN EN LA CARRERA:

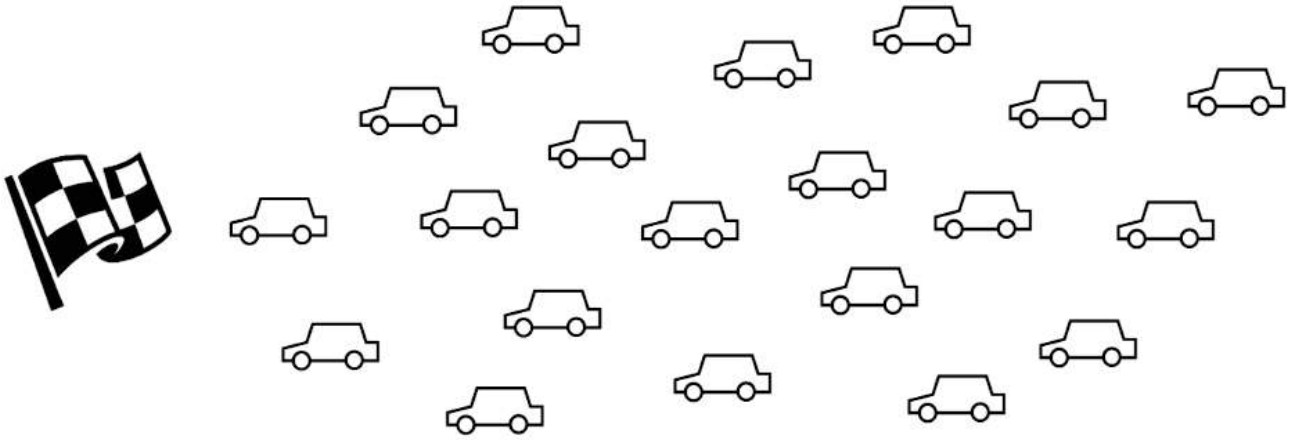

decimoquinto - segundo - séptimo - undécimo - primero

decimoctavo - cuarto - vigésimo - decimoséptimo - noveno

.....

.....

Vicente Molinero Claramunt